2

ایک سے نو تک کے اعداد

اتنے ہی جتنے کہ

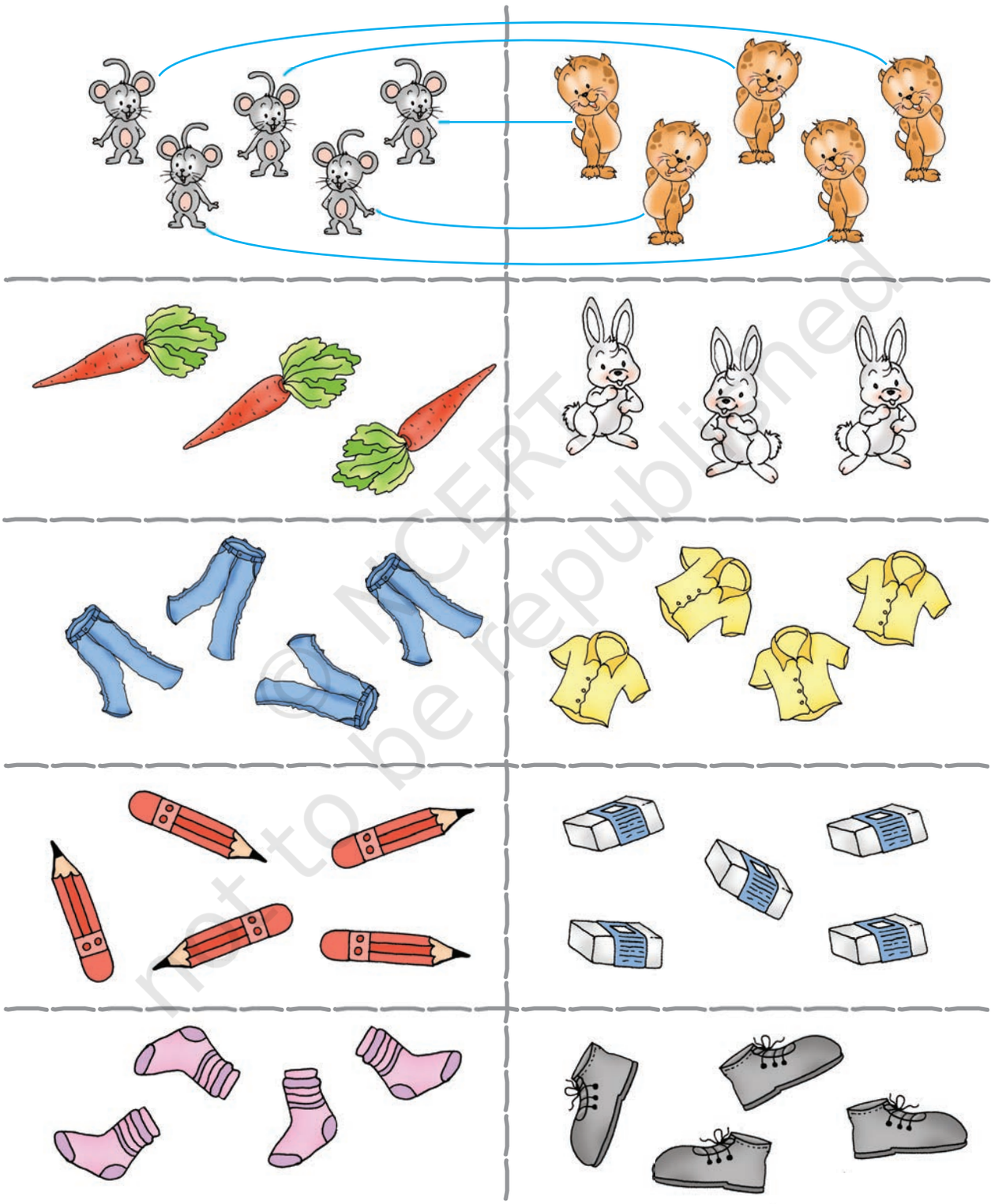

© NCERT not to be republished

گنتی گننا

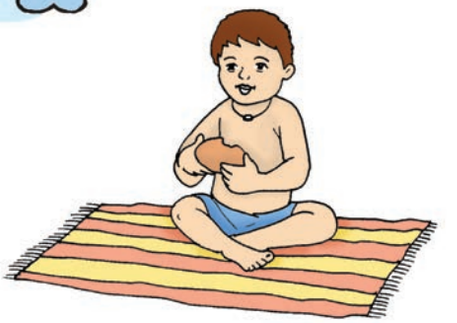

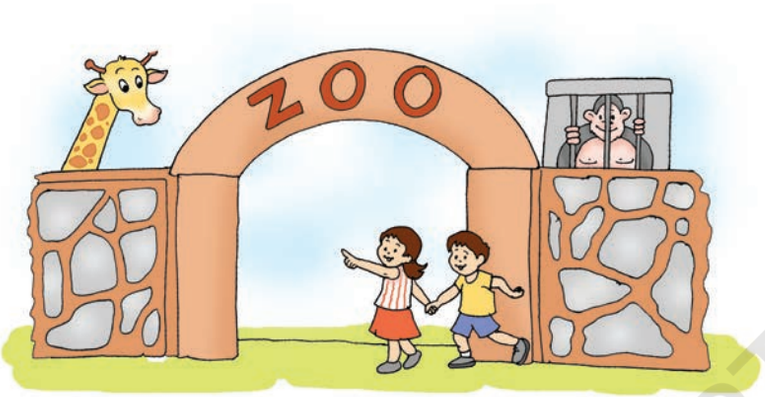

ایک ایک ایک
ایک چھوٹا بچہ
کھا رہا ہے کیک۔

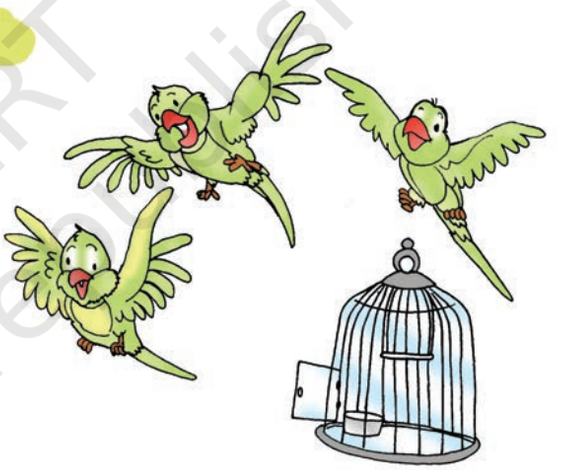

دو دو دو
چھوٹے بچے دو
گئے چڑیا گھر کو۔

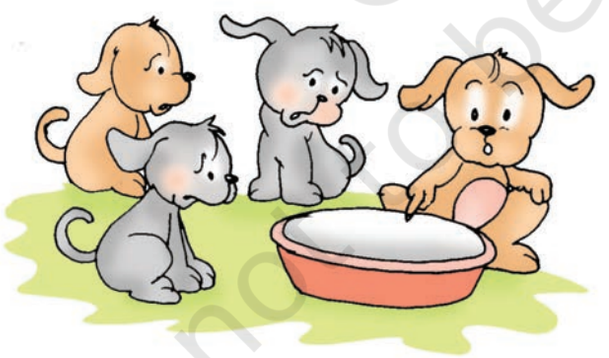

تین تین تین
ننھے طوطے تین
اڑ گئے چین۔

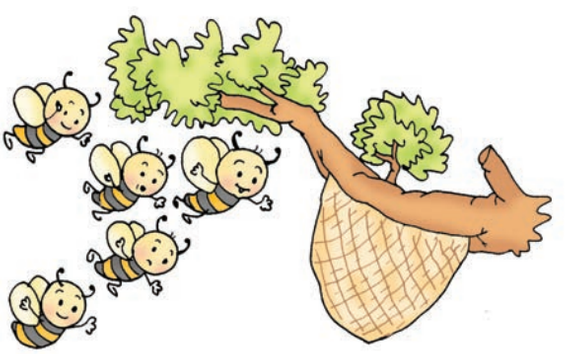

چار چار چار
چھوٹے پلے چار
ہیں کھانے کو تیار۔

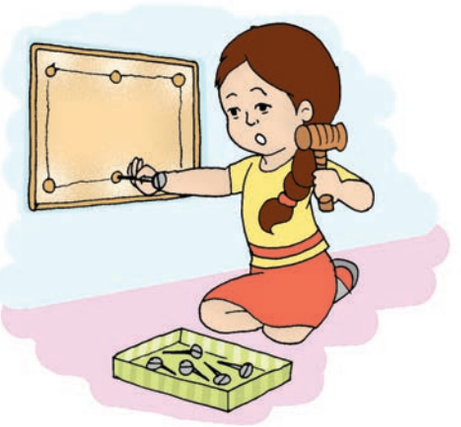

پانچ پانچ پانچ
شہد کی مکھیاں پانچ
چھتے کے پاس رہی ہیں ناچ۔

© NCERT not to be republished

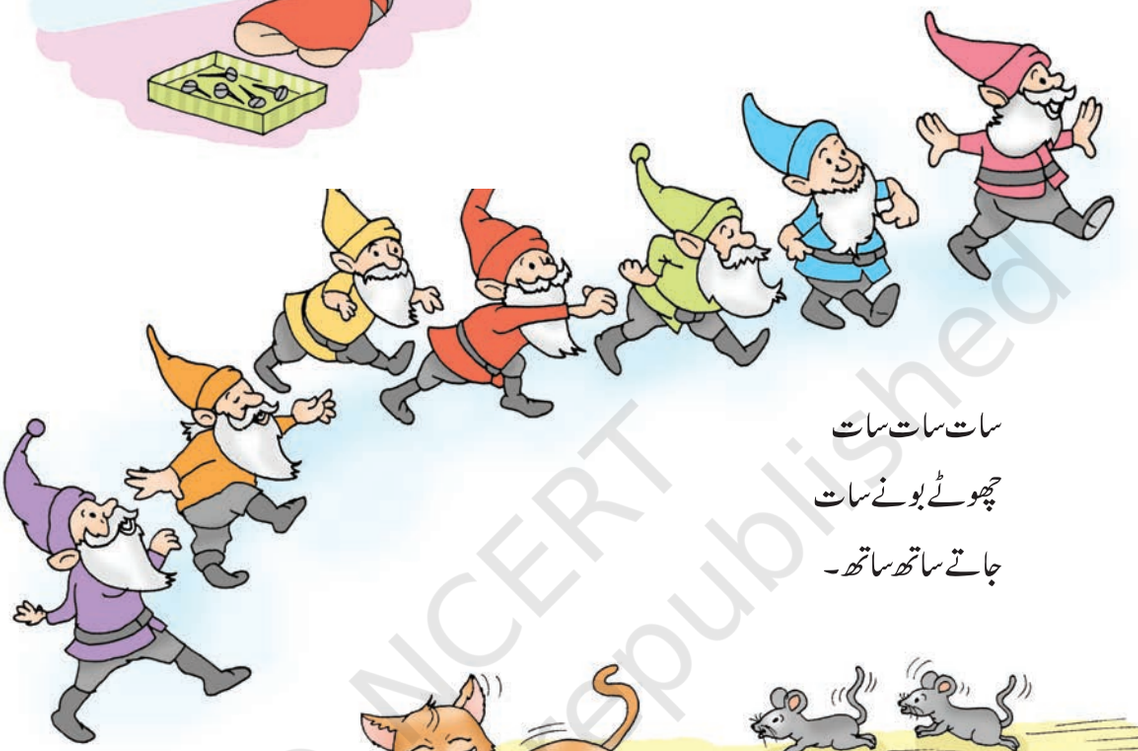

چھ چھ چھ
سونی کے پاس چھ
ٹھوک رہی ہے ٹھک ٹھک ٹھک۔

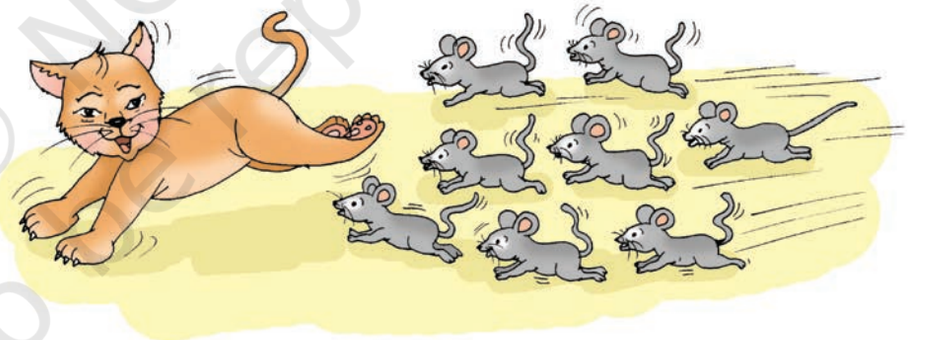

سات سات سات
چھوٹے بونے سات
جاتے ساتھ ساتھ۔

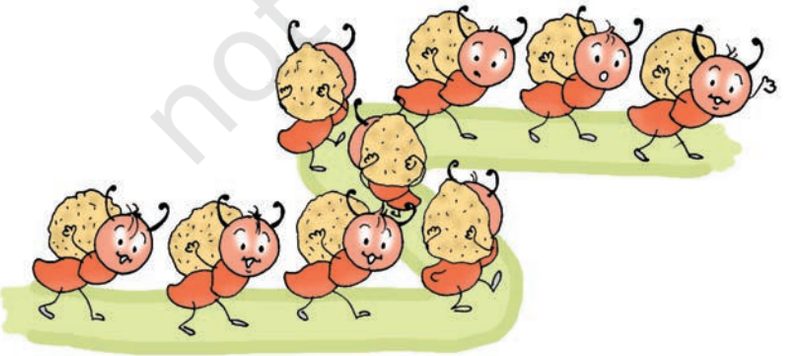

آٹھ آٹھ آٹھ
موٹے چوہے آٹھ
بھگائیں بلی ساتھ ساتھ۔

نو نو نو
لال چیونٹیاں نو
کھانا رہی ہیں ڈھو۔

© NCERT not to be republished

کم یا زیادہ

زیادہ پر صحیح کا نشان (✓) لگائیے۔

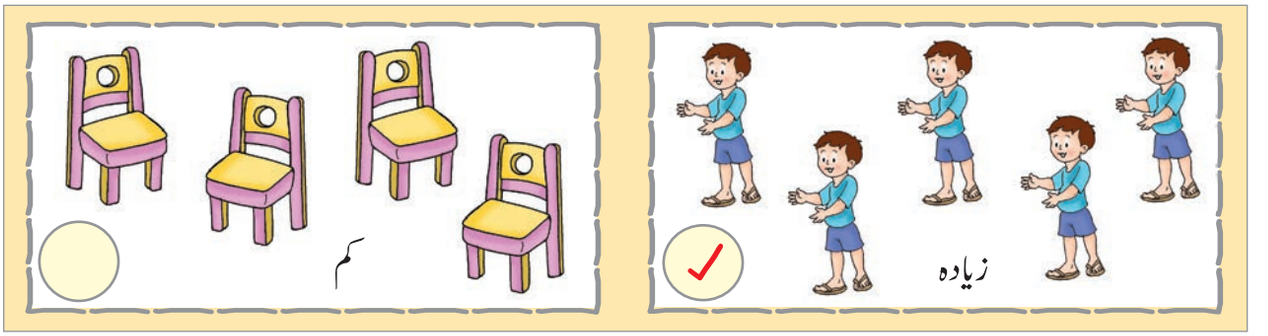

کم پر صحیح کا نشان (✓) لگائیے۔

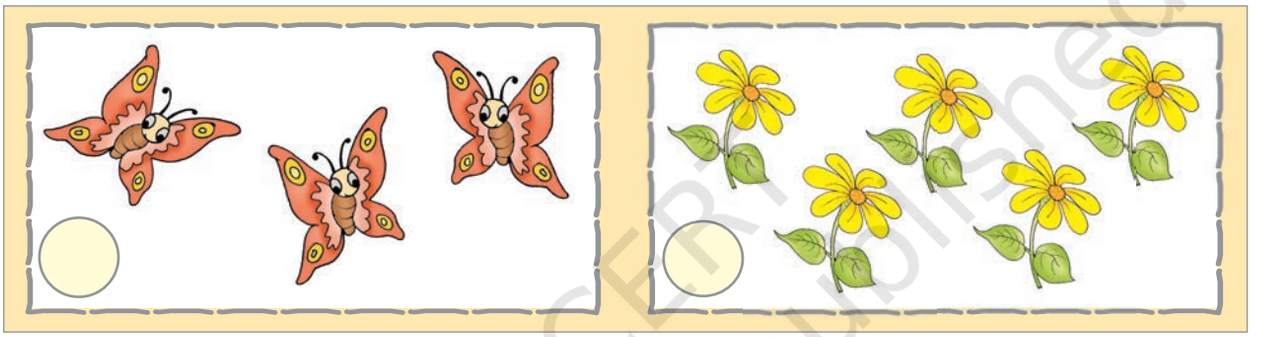

زیادہ پر صحیح کا نشان (✓) لگائیے۔

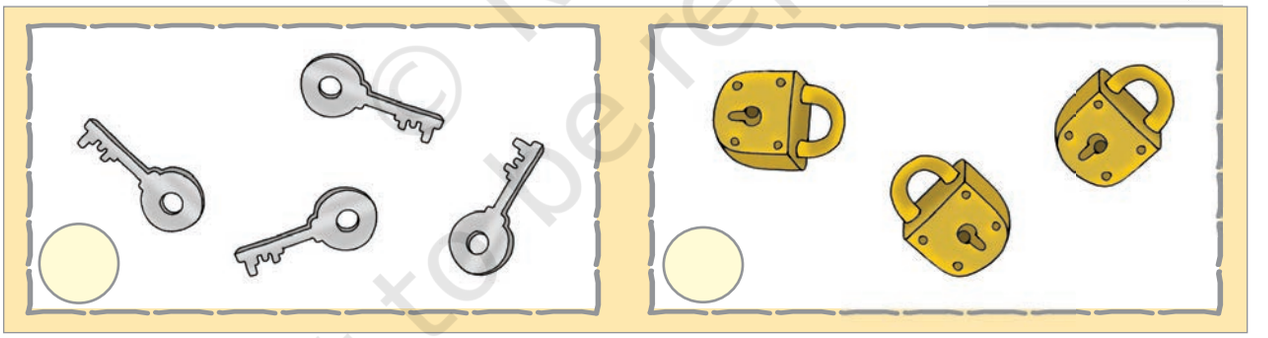

زیادہ پر صحیح کا نشان (✓) لگائیے۔

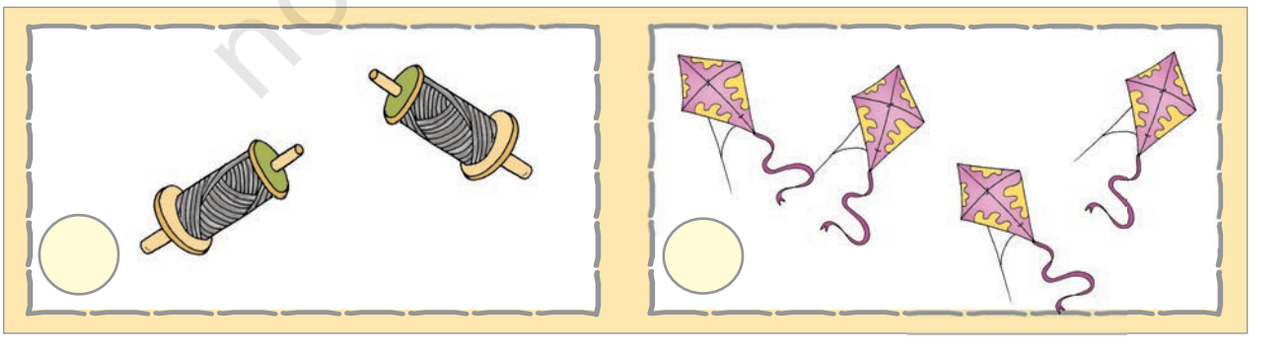

© NCERT not to be republished

گنیے اور ملایے

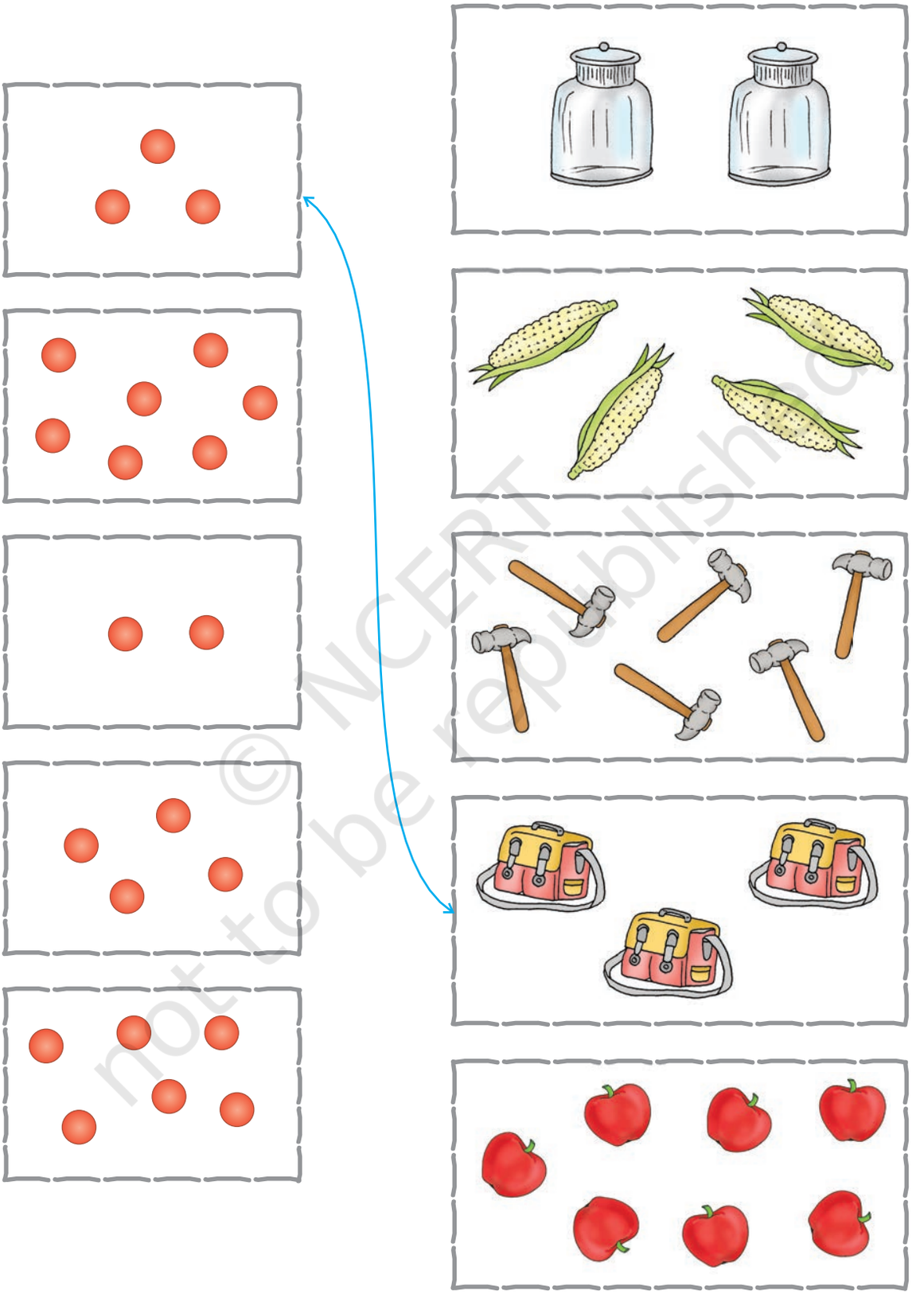

© NCERT not to be republished

گنیے اور ملایے

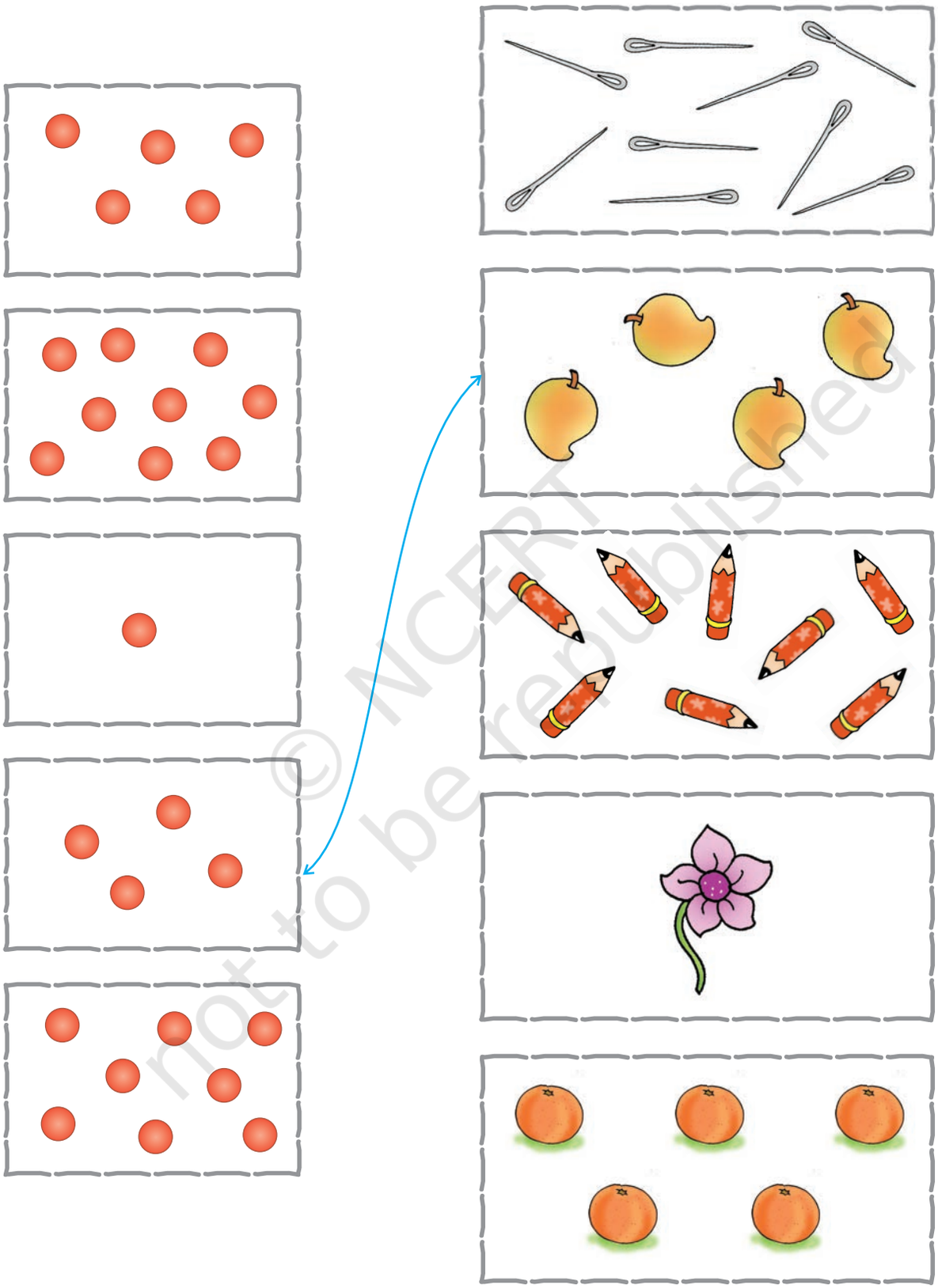

© NCERT not to be republished

گنیے اور ملایے

4

3

2

1

5

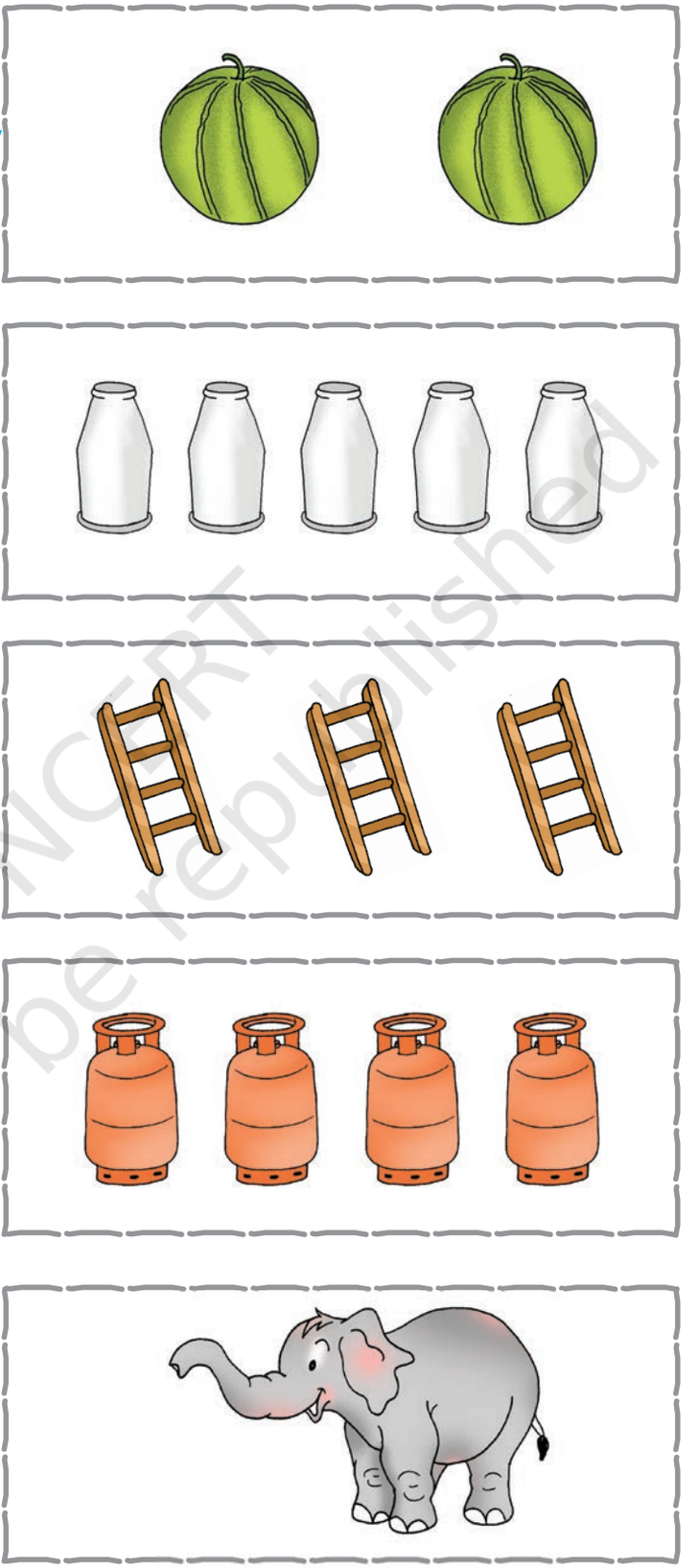

© NCERT not to be republished

گنیے اور ملایے

6

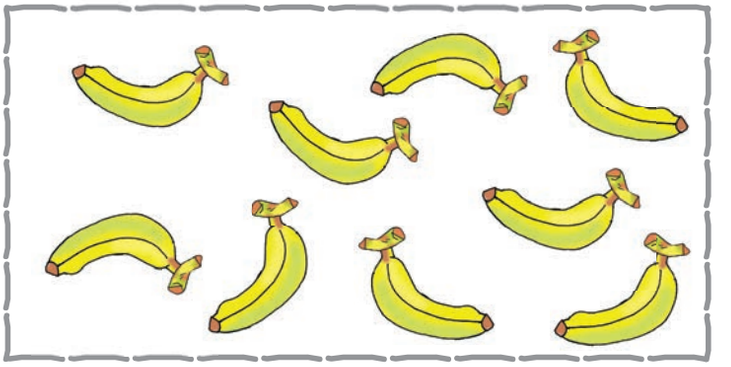

8

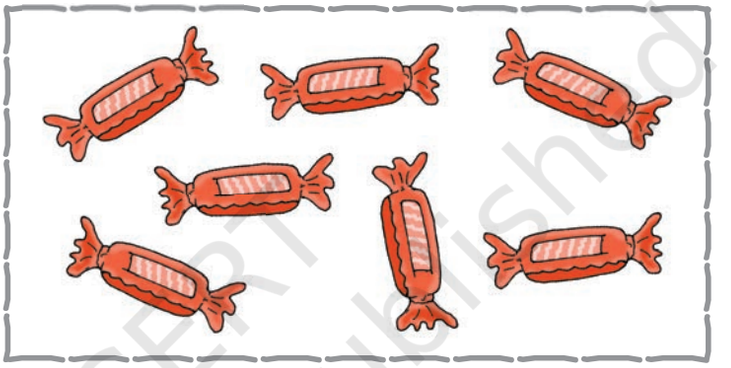

9

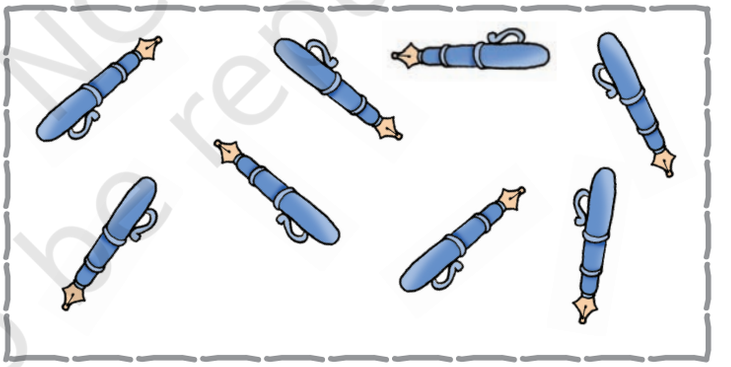

7

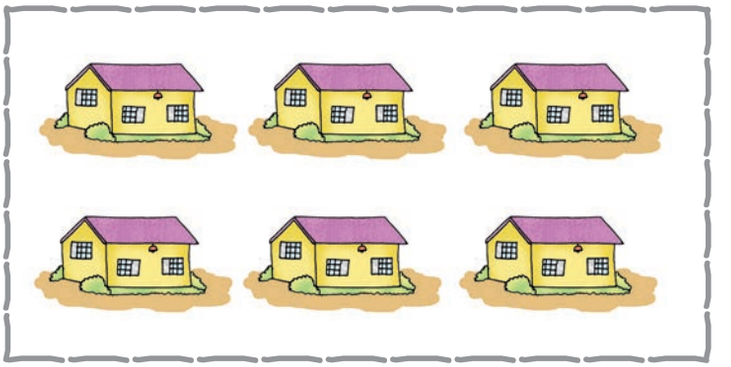

© NCERT not to be republished

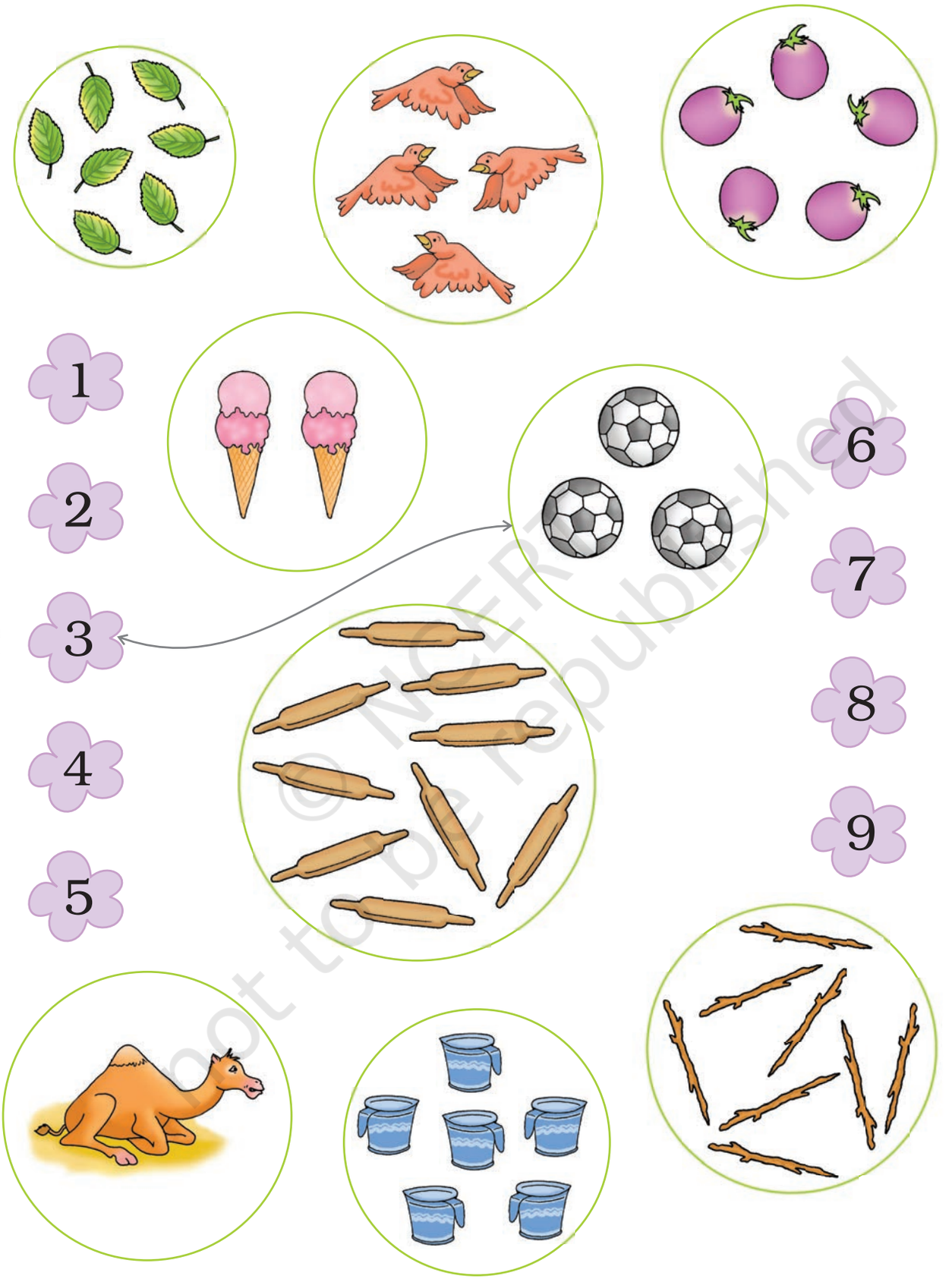

اعداد کو تصویروں سے ملایئے۔

© NCERT not to be republished

گروپ بنایے۔

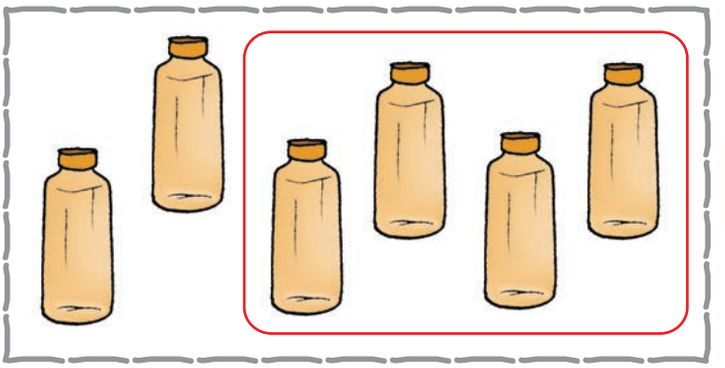

4 بوتلیں

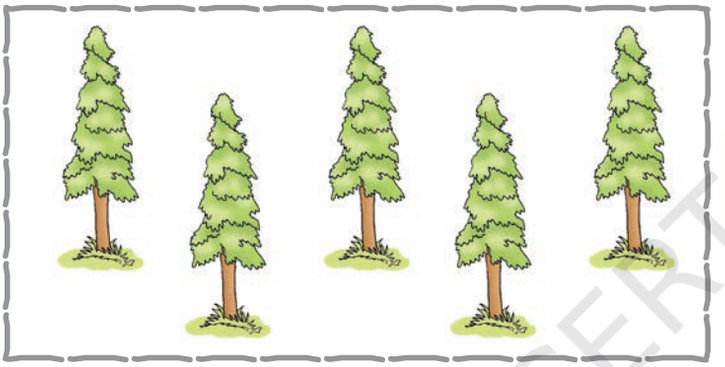

3 پیڑ

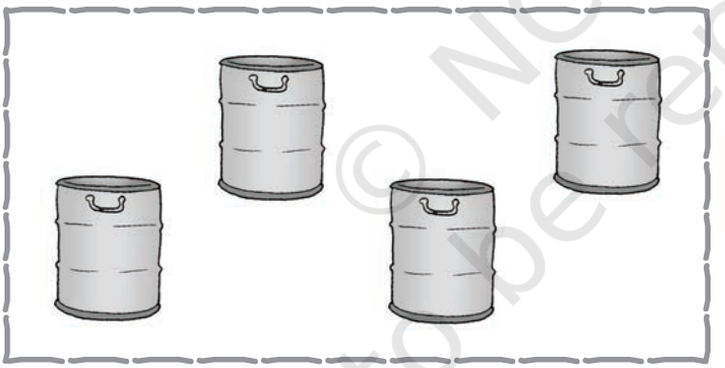

2 ڈرام

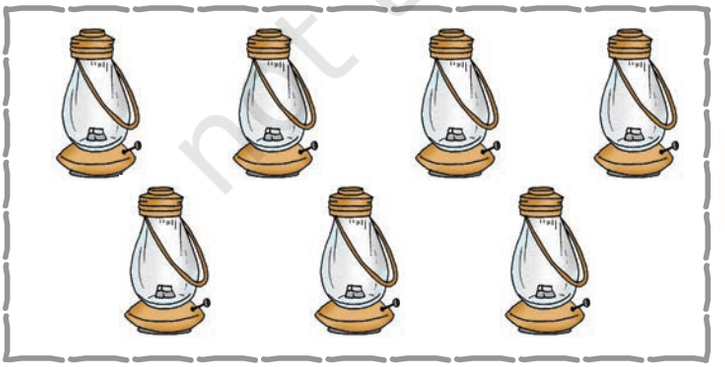

5 لالٹین

© NCERT not to be republished

گروپ بنایے۔

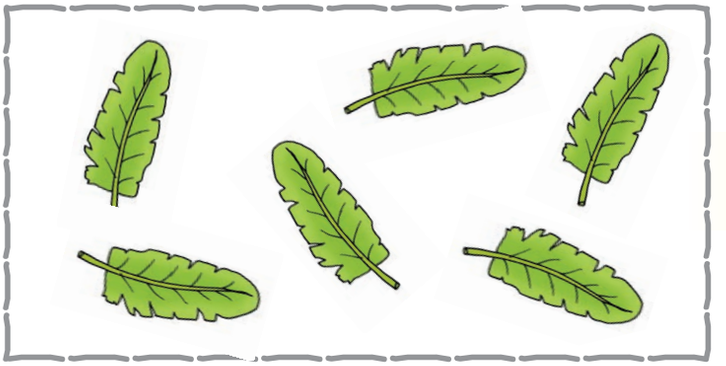

6 پتّیاں

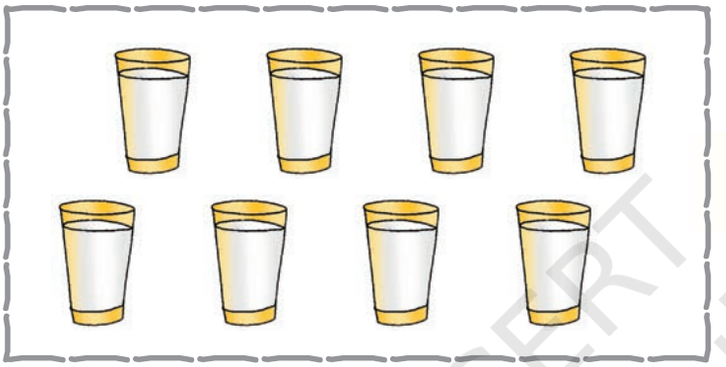

7 گلاس

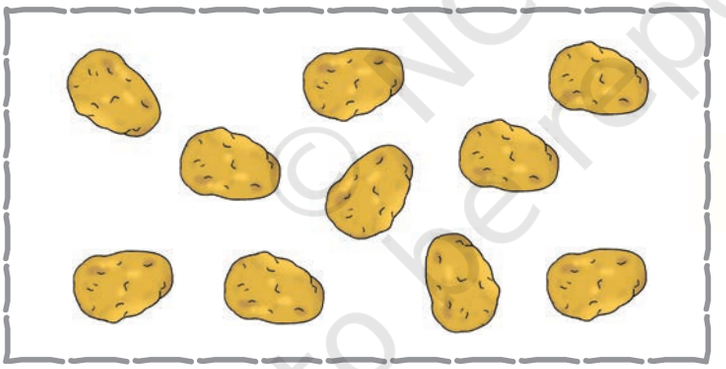

8 آلو

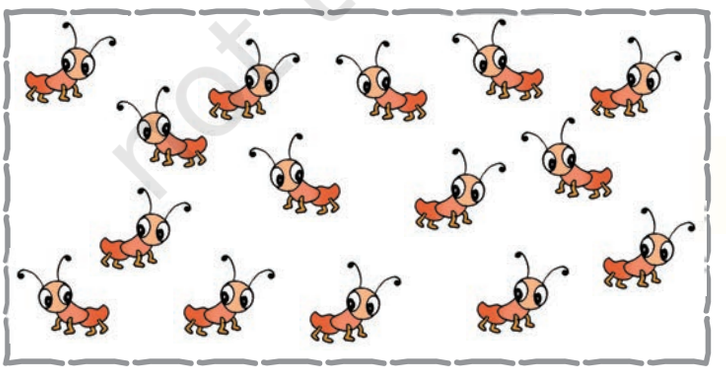

9 چینٹیاں

© NCERT not to be republished

4 پھولوں میں رنگ بھریے

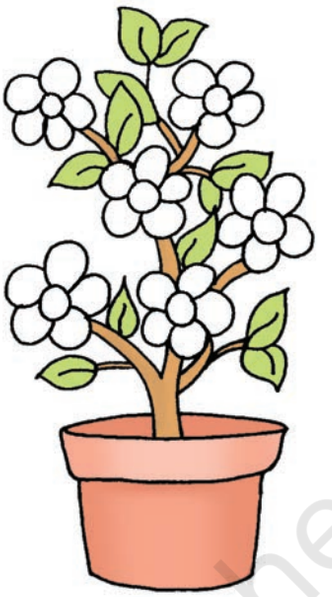

5 غباروں میں رنگ بھریے

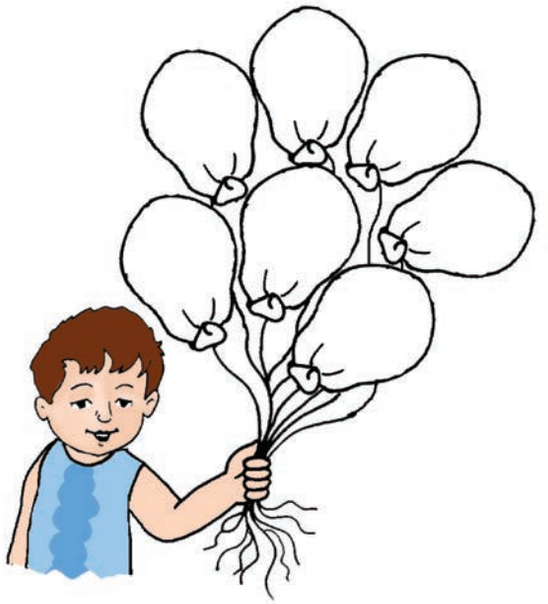

2 پیڑوں میں رنگ بھریے

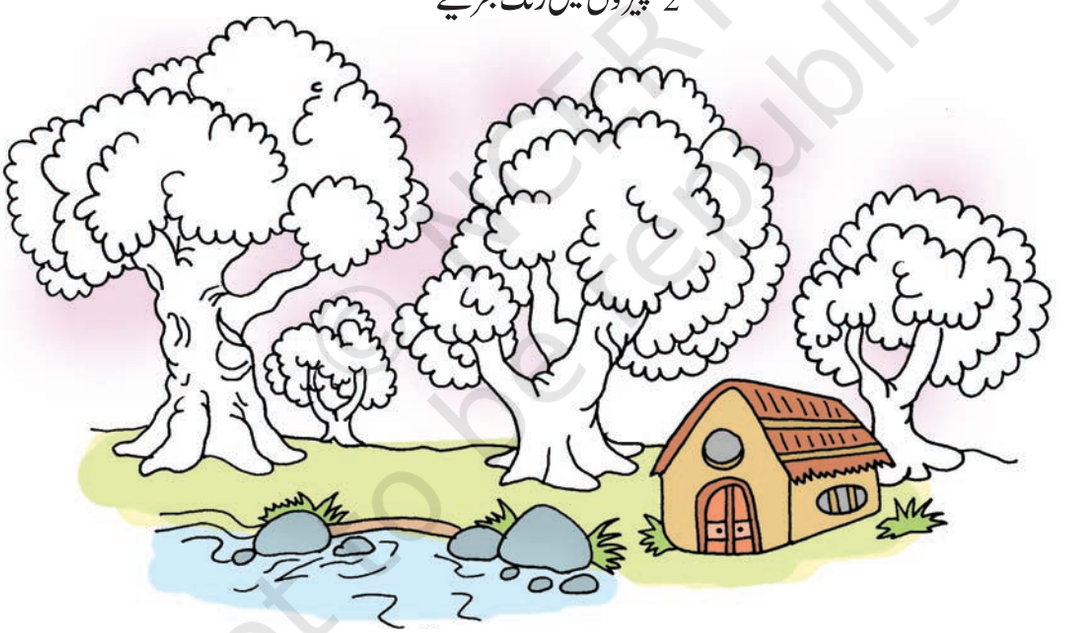

3 کشتیوں میں رنگ بھریے

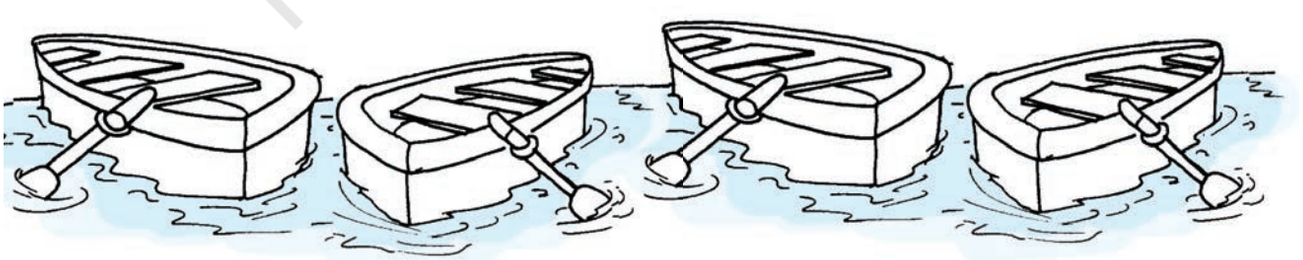

© NCERT not to be republished

6 چڑیوں میں رنگ بھریے

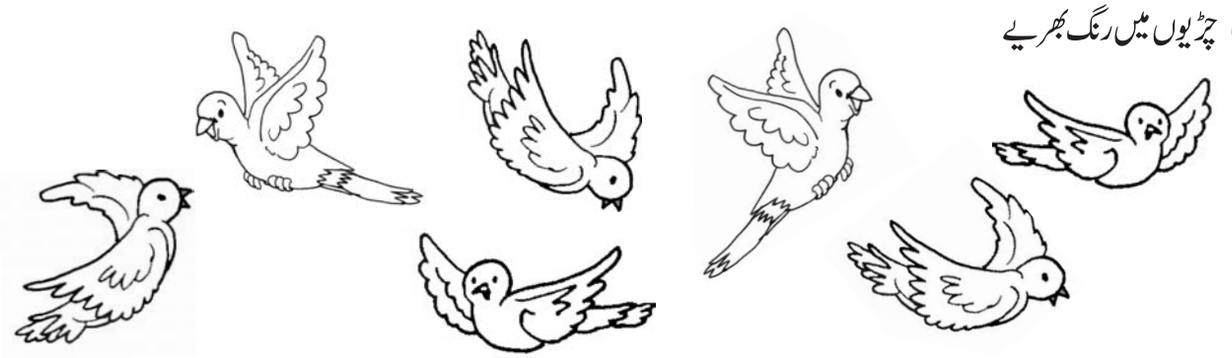

9 آموں میں رنگ بھریے

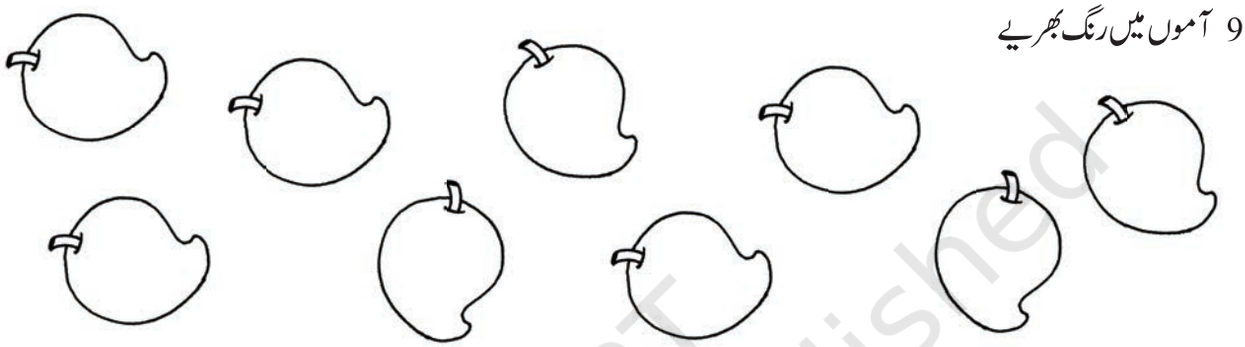

1 ہاتھی میں رنگ بھریے

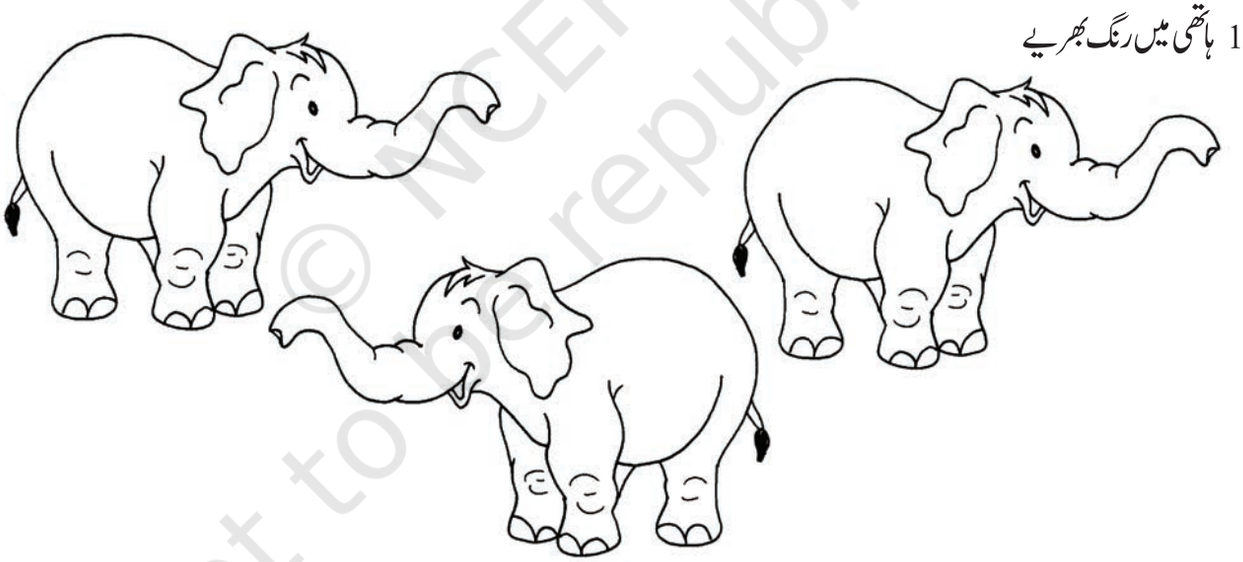

7 اینٹوں میں رنگ بھریے

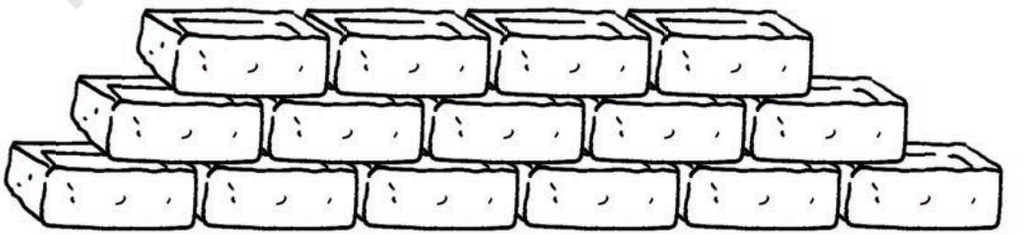

© NCERT not to be republished

ایک

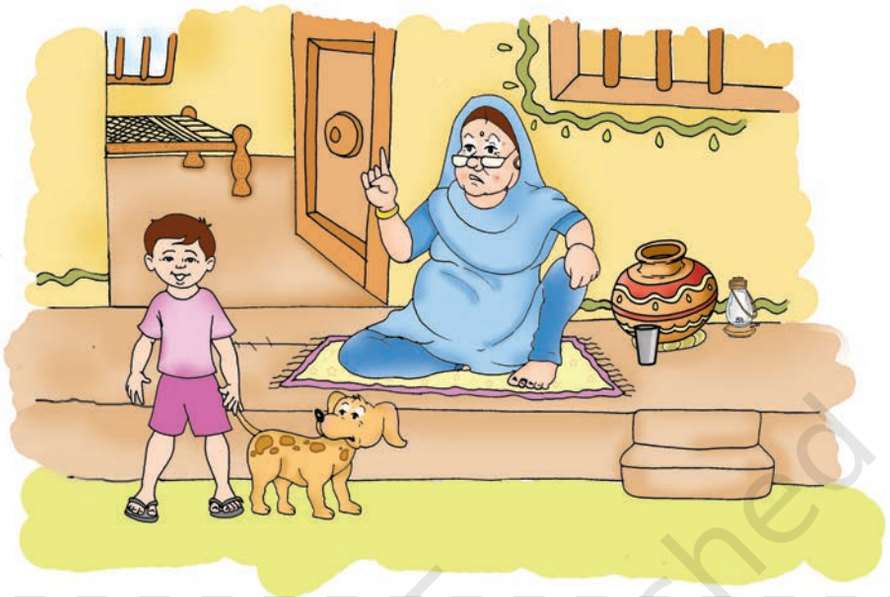

ایک

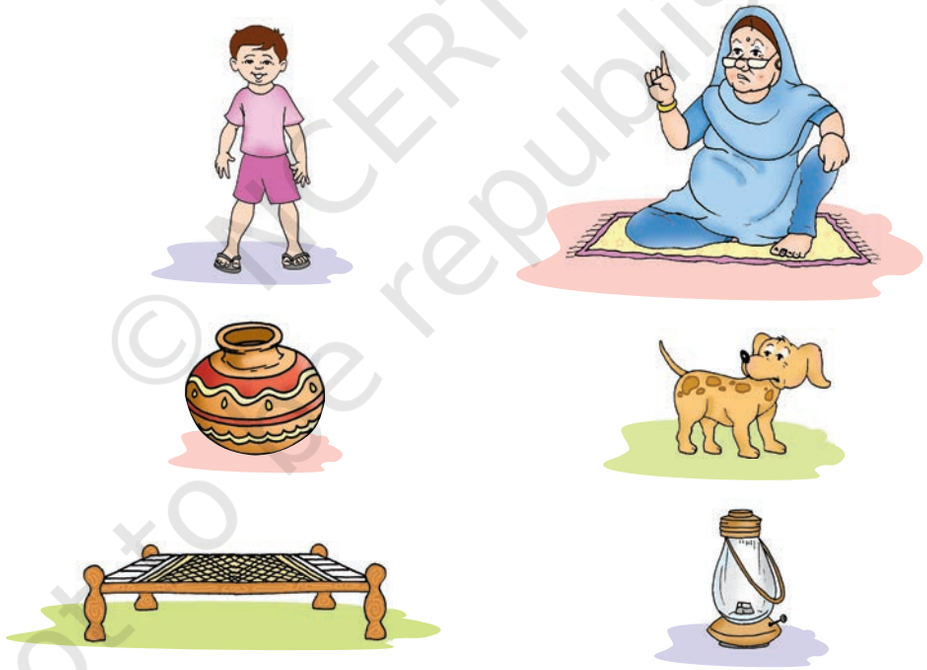

© NCERT not to be republished

2

دو

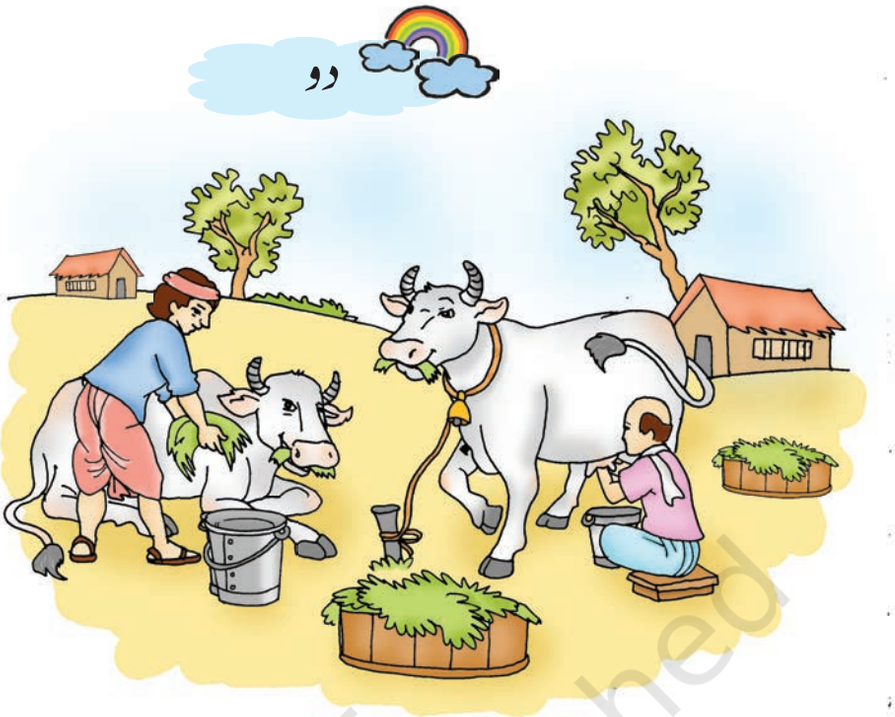

2

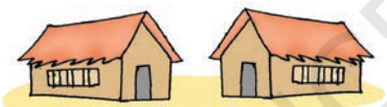

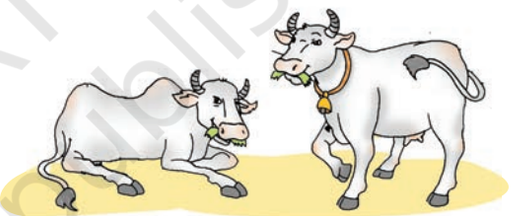

2

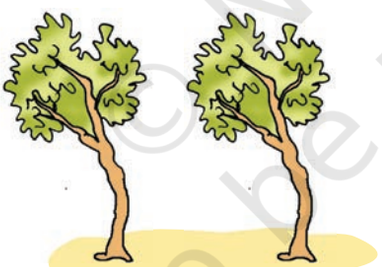

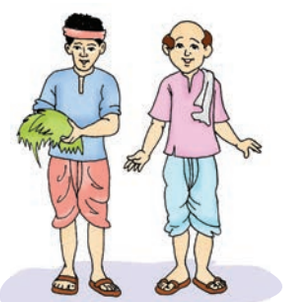

2

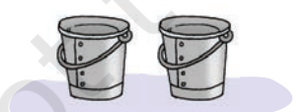

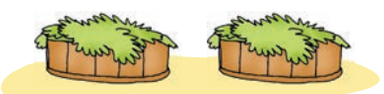

2

© NCERT not to be republished

تین

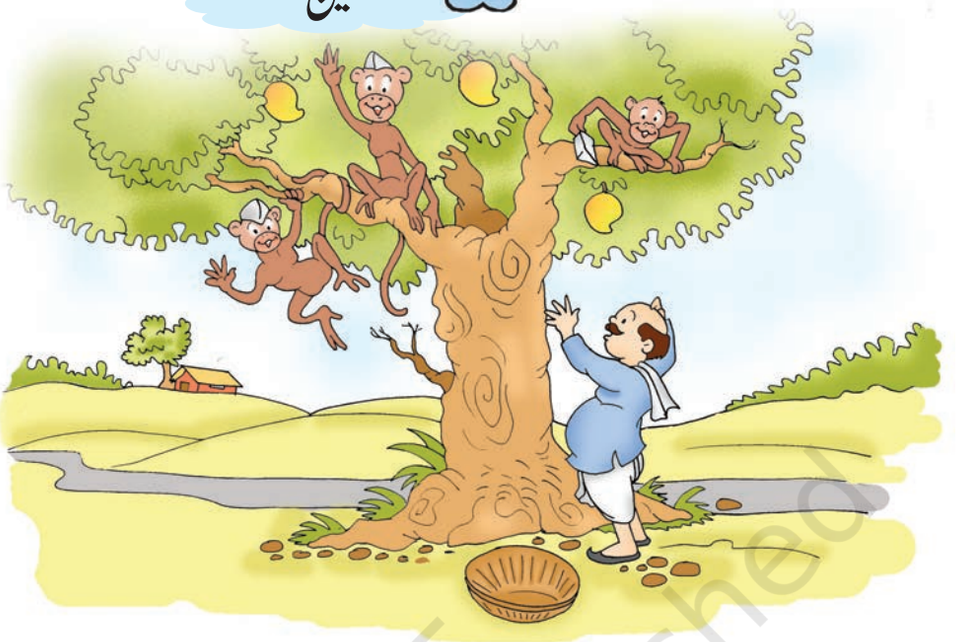

3

تین

3

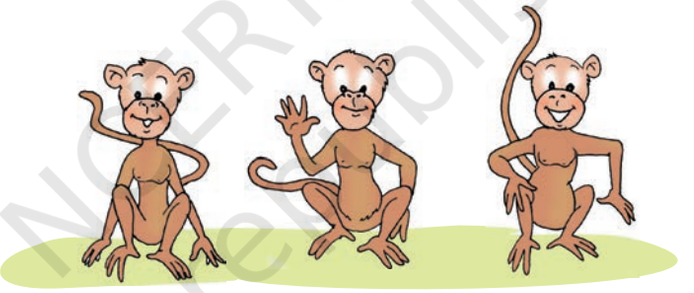

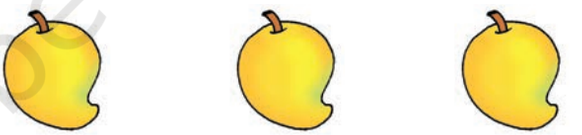

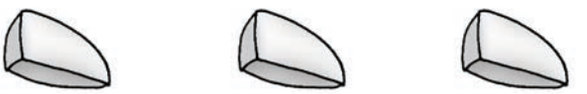

© NCERT not to be republished

4

چار

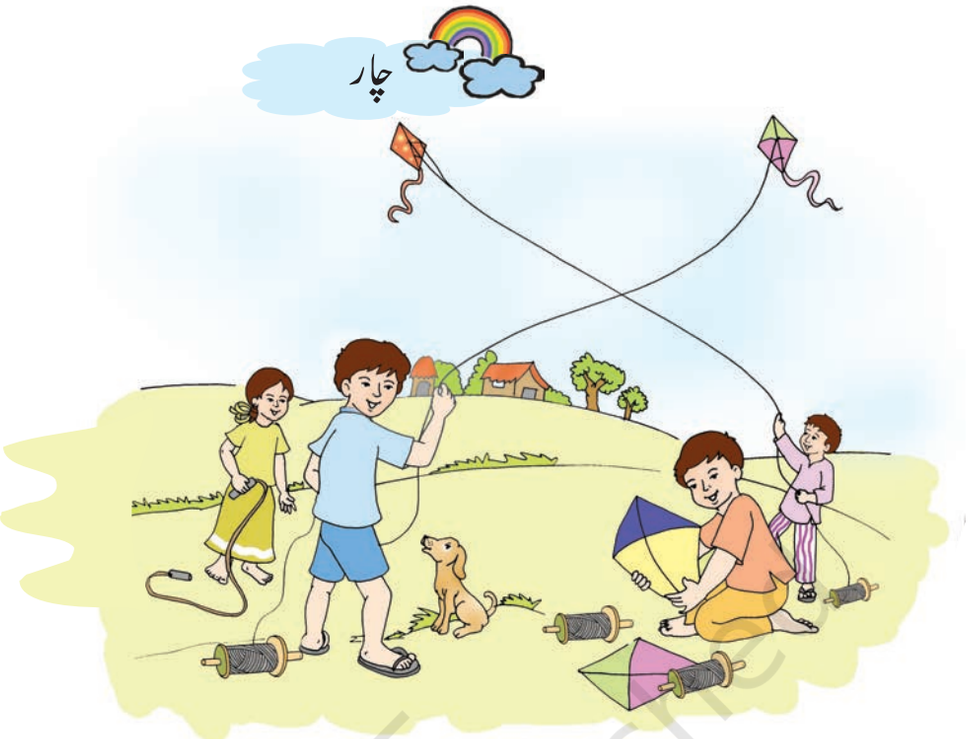

4

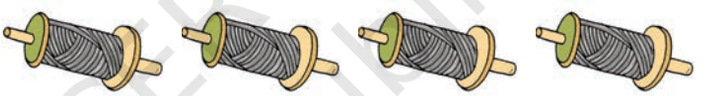

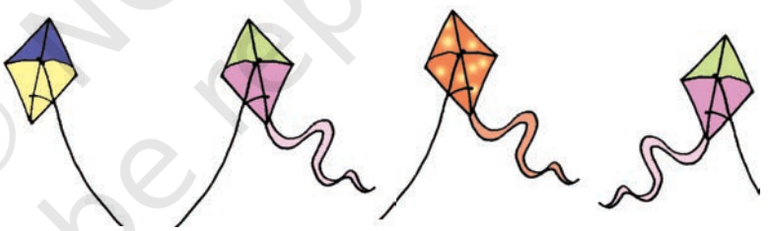

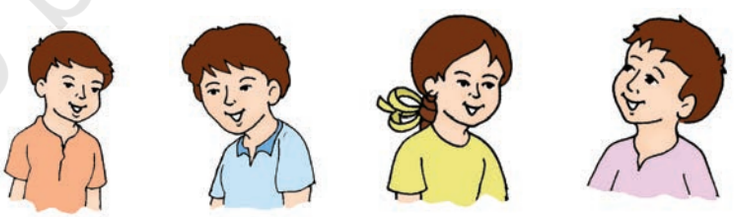

© NCERT not to be republished

5

پانچ

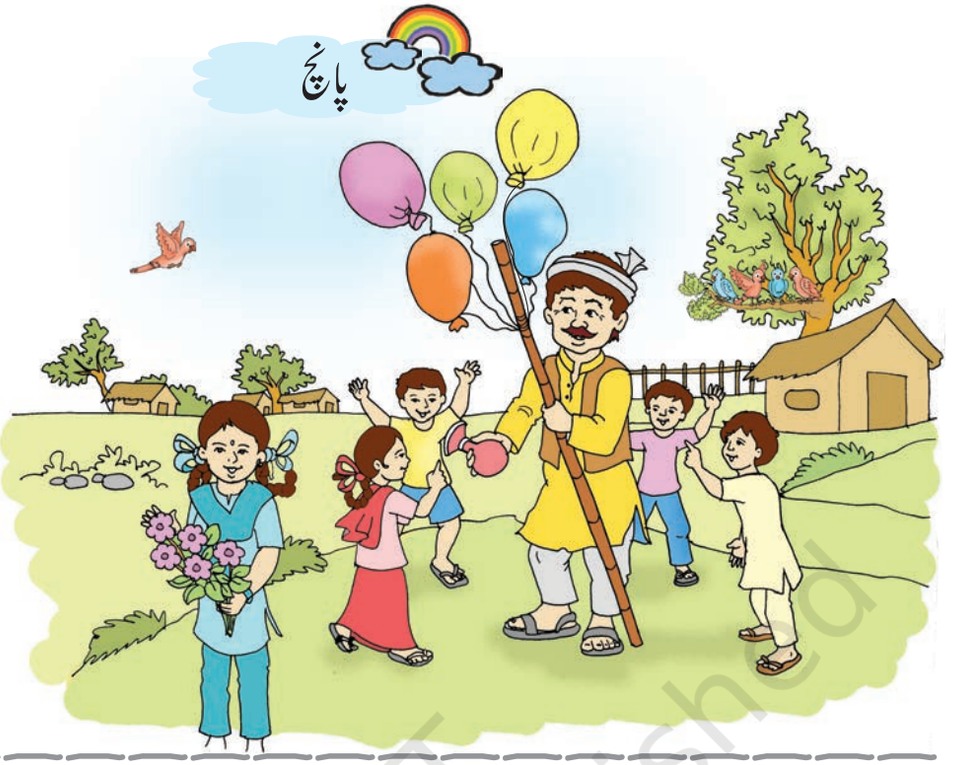

5

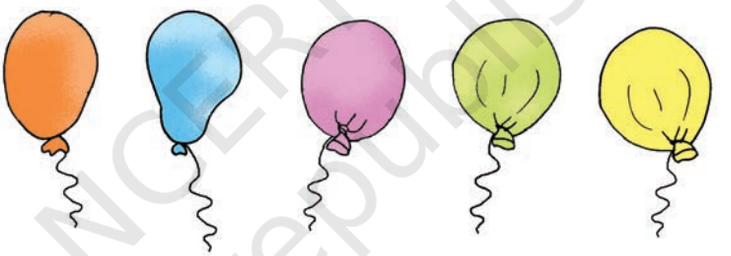

5

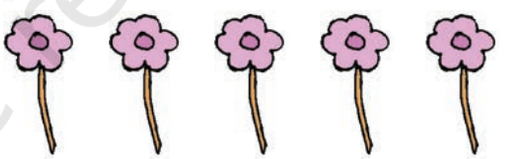

5

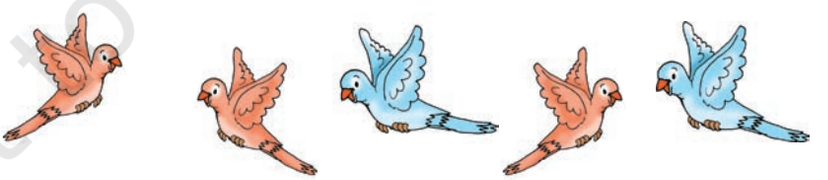

5

© NCERT not to be republished

6

چھ

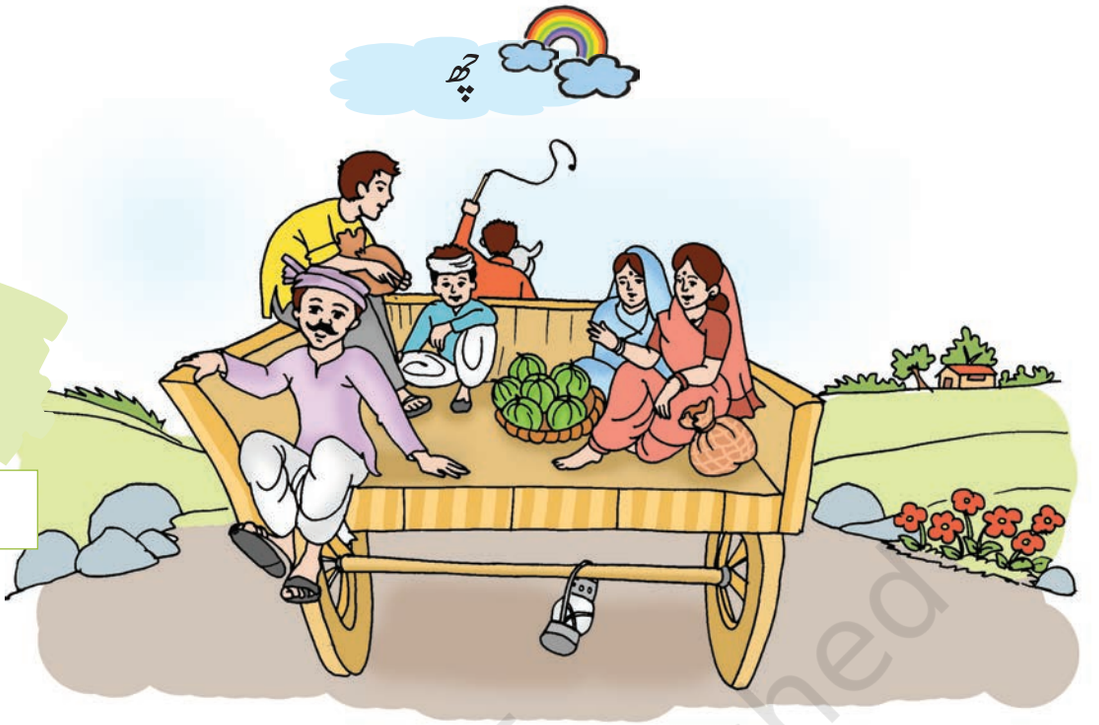

6

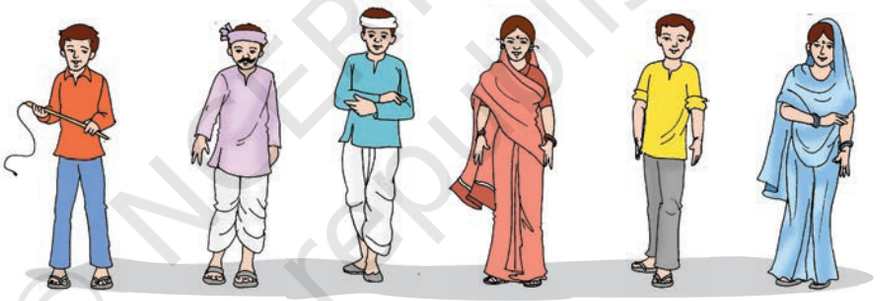

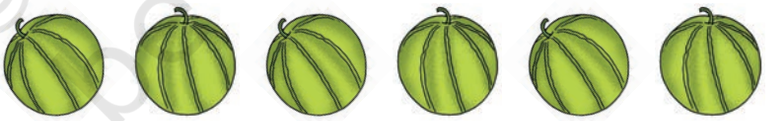

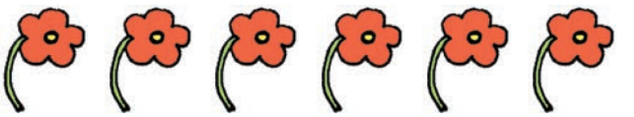

© NCERT not to be republished

سات

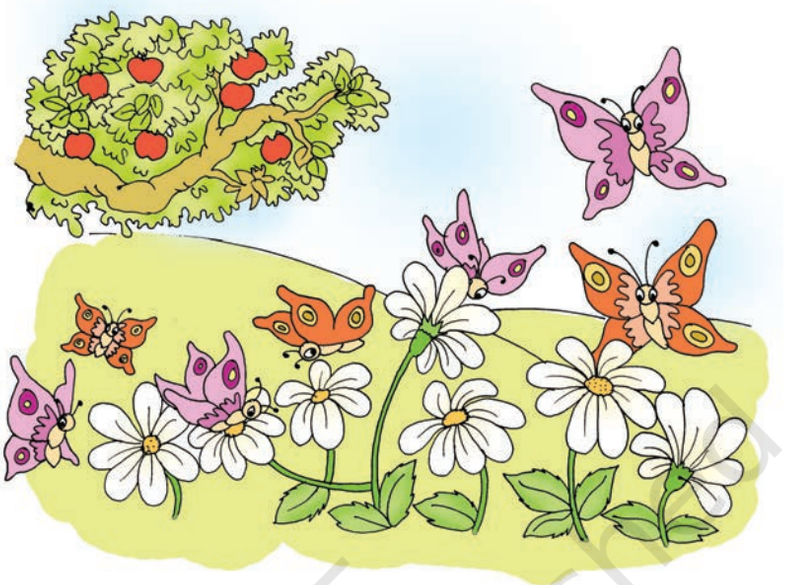

7

سات

7

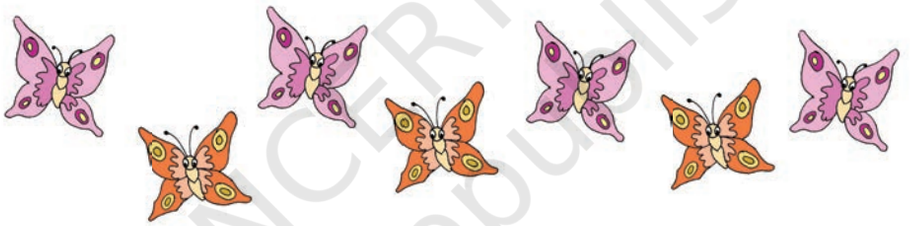

7

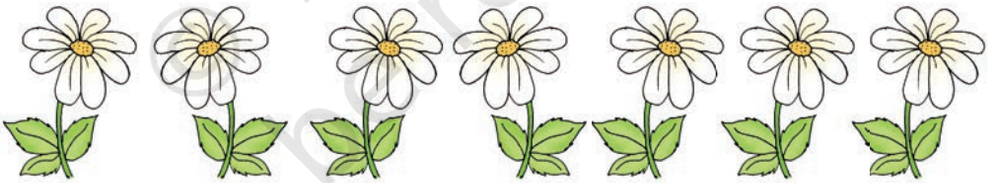

7

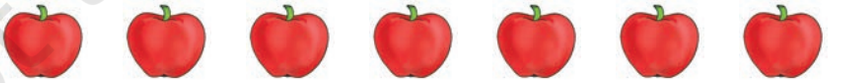

7

© NCERT not to be republished

8

آٹھ

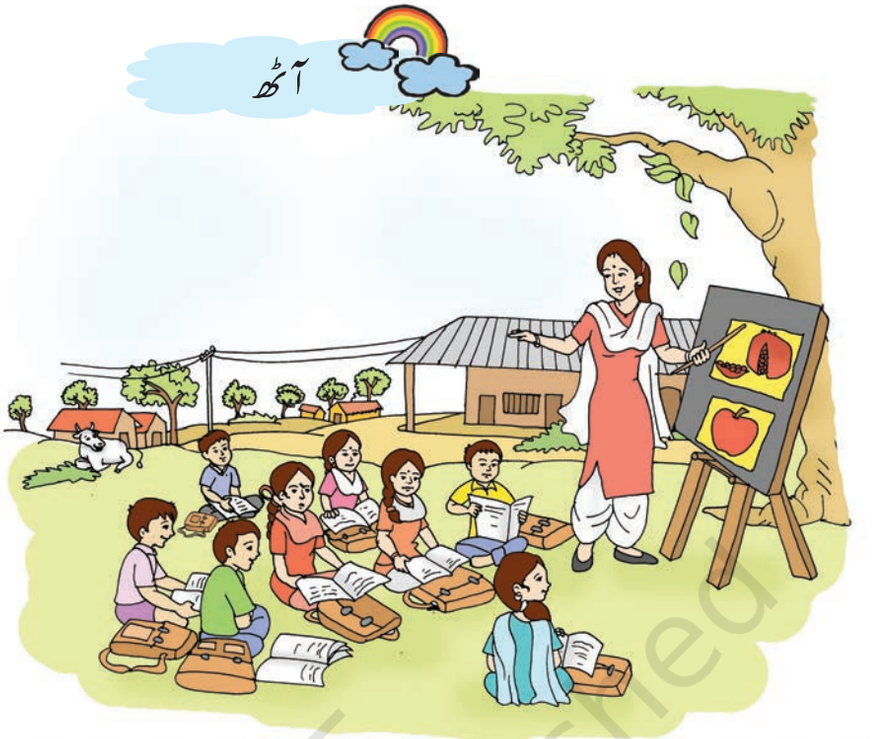

8

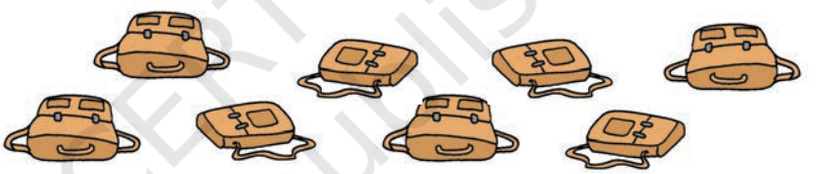

8

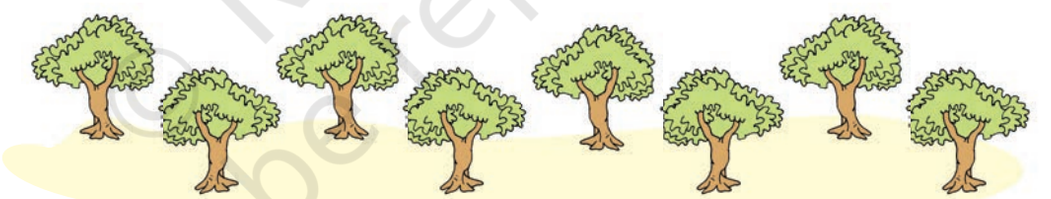

8

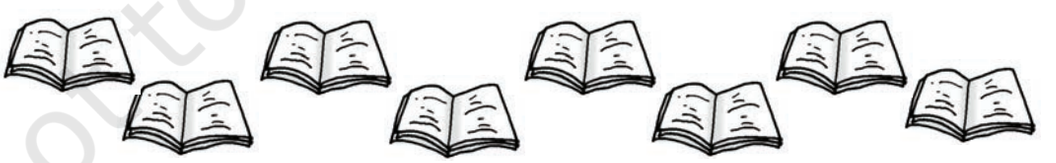

8

© NCERT not to be republished

نو

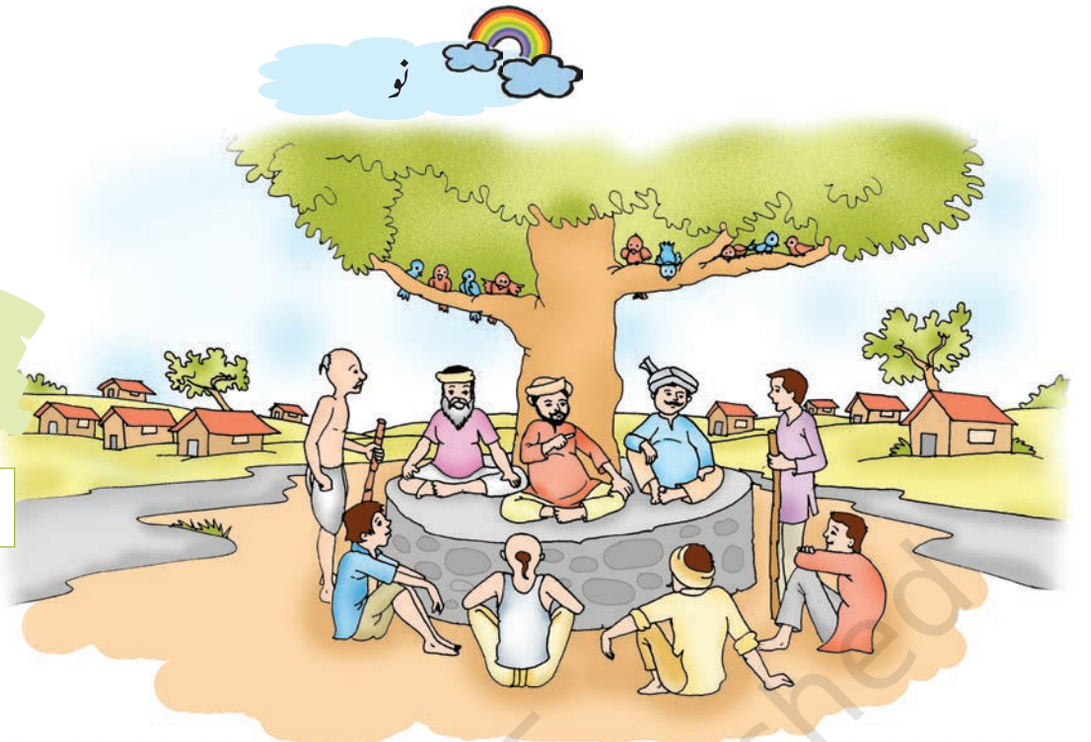

९

नौ

९

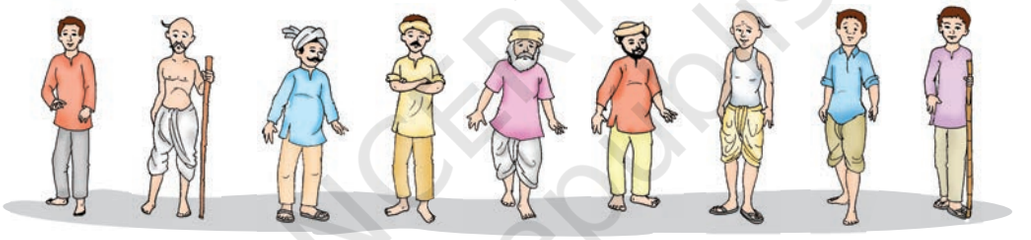

९

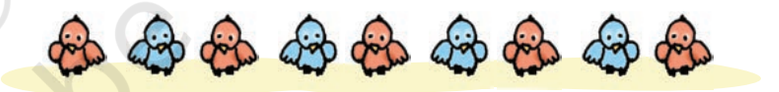

९

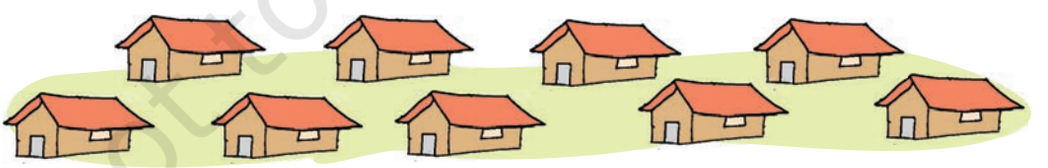

९

© NCERT not to be republished

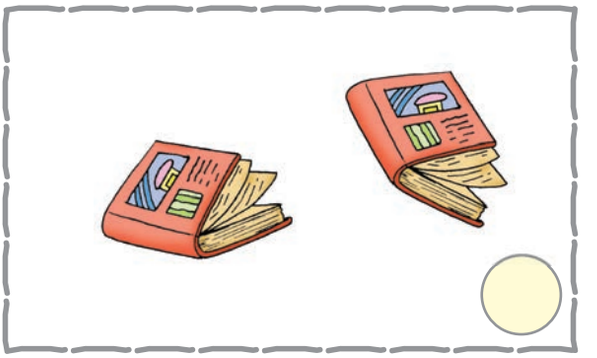

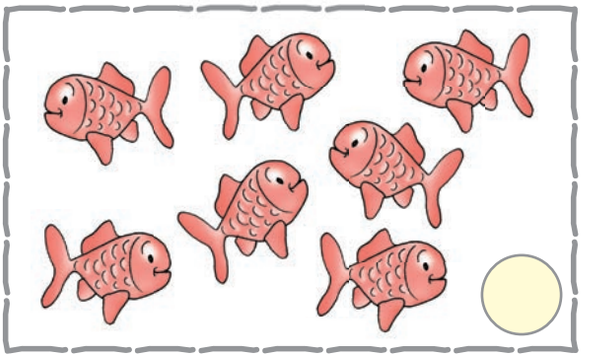

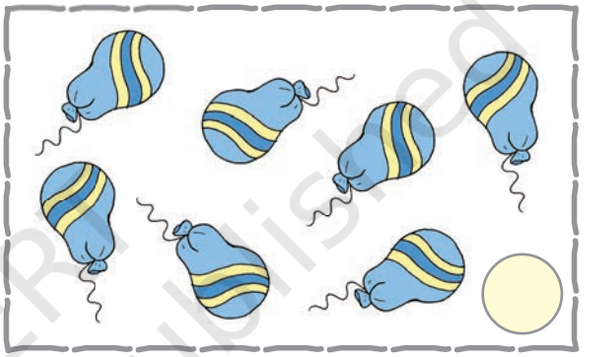

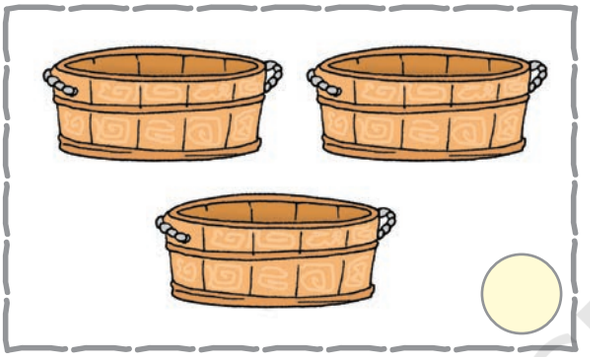

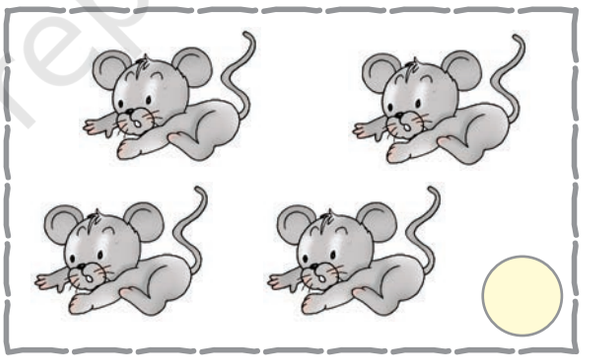

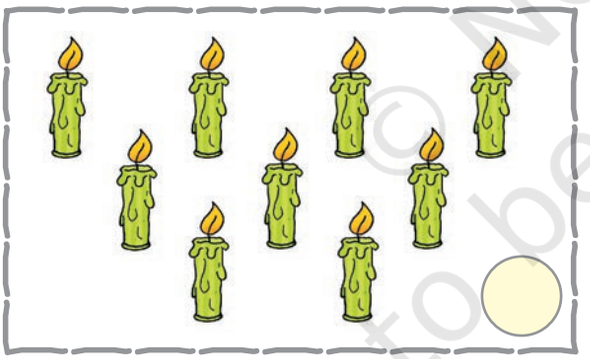

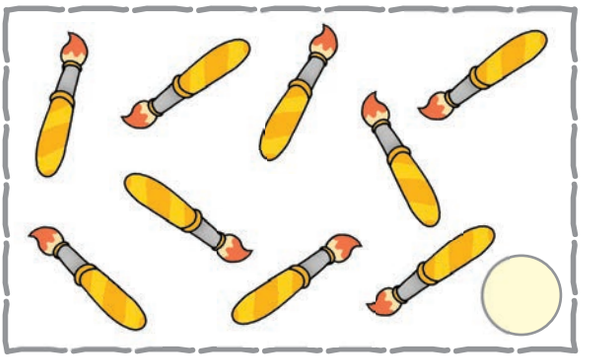

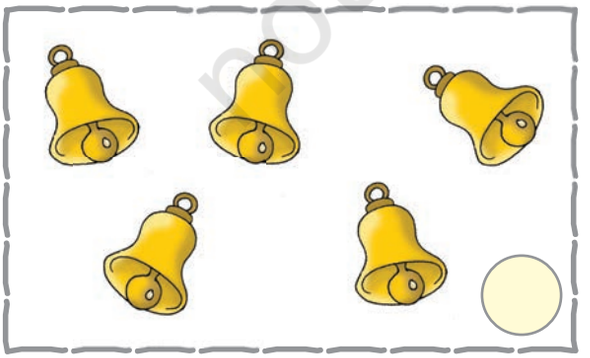

ان چیزوں کے نام لکھیے اور دائرہ میں ان کی تعداد لکھیے ۔

© NCERT not to be republished

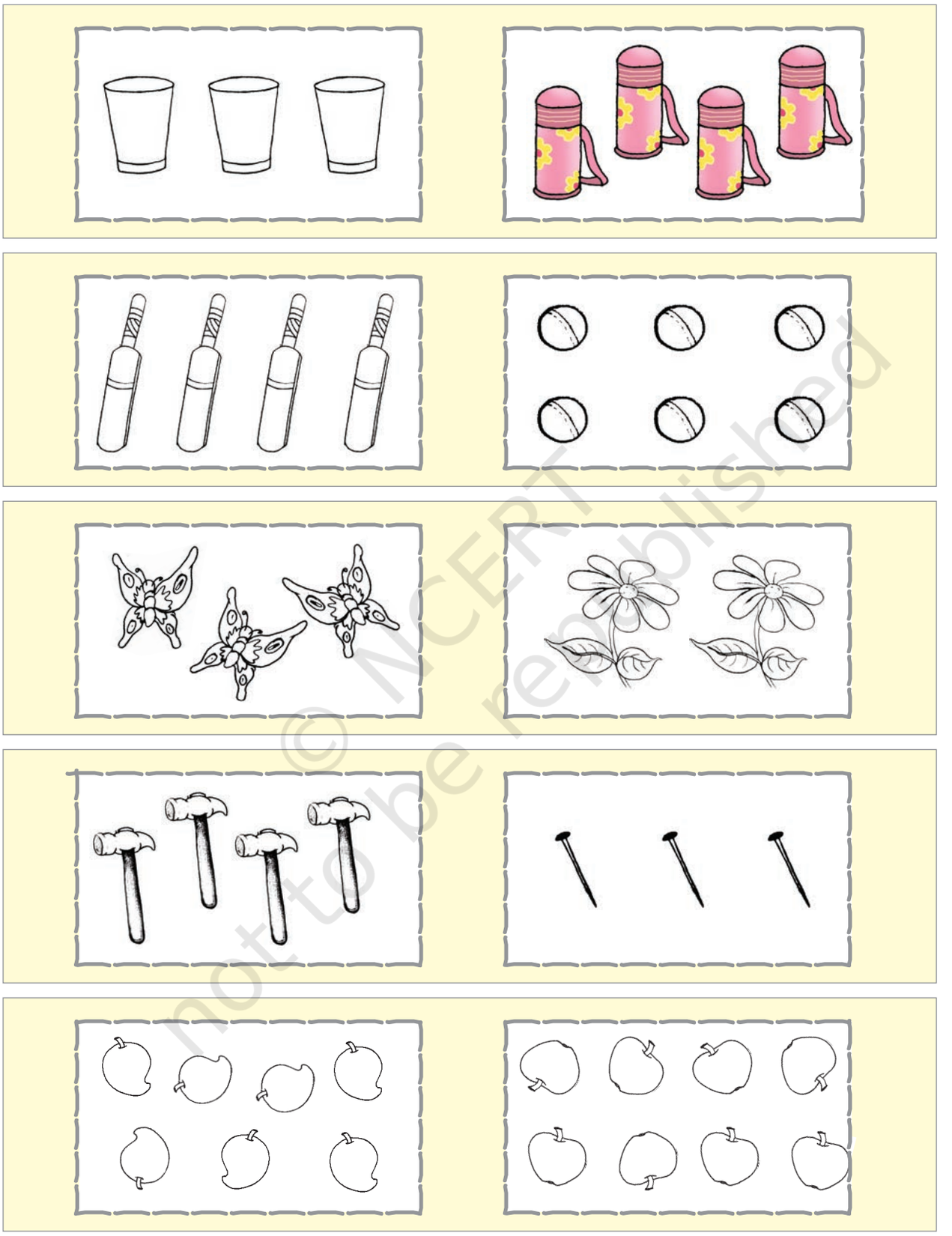

زیادہ چیزوں والے مجموعوں میں رنگ بھریے۔

© NCERT not to be republished

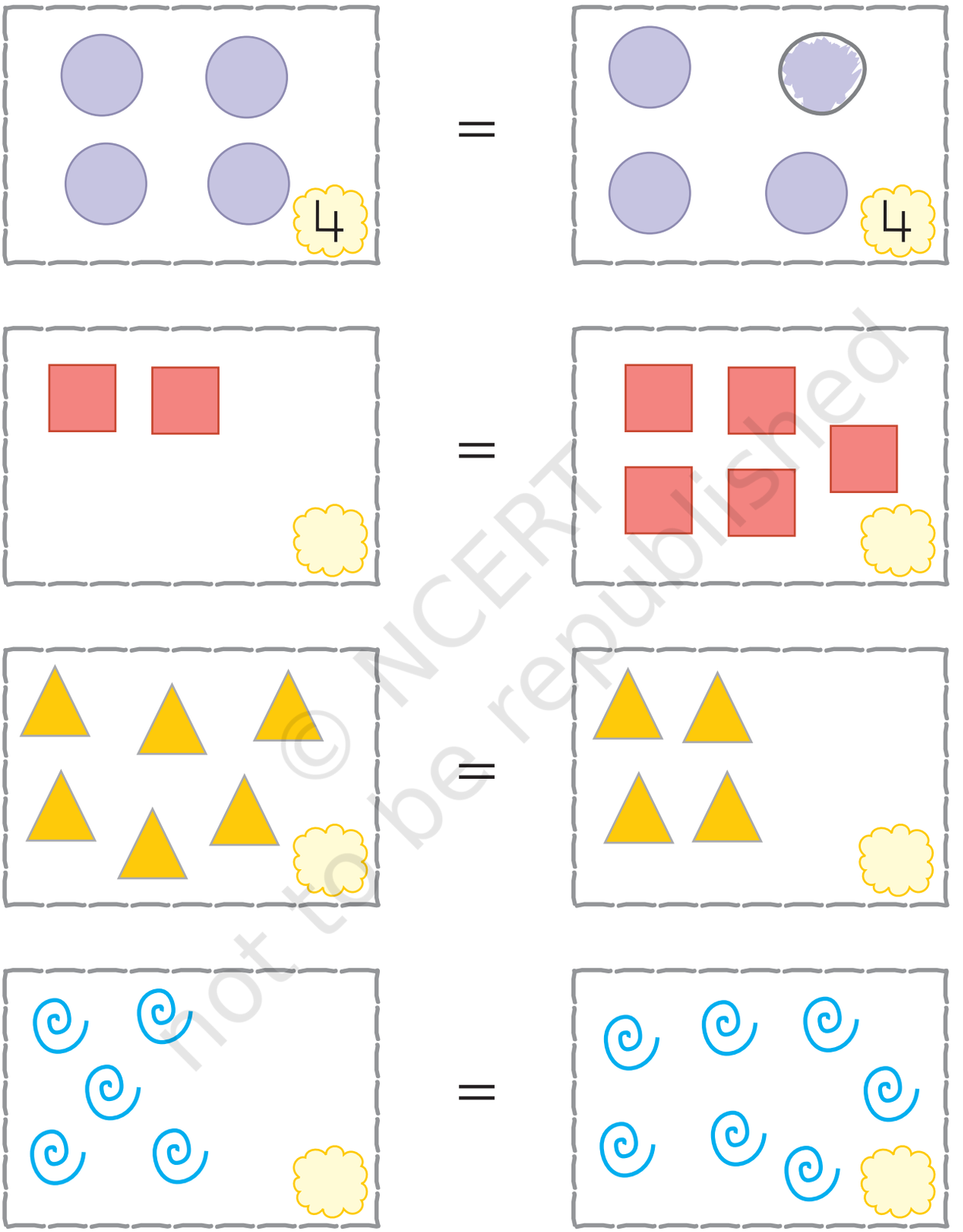

مجموعوں کو برابر کیجیے۔

© NCERT not to be republished

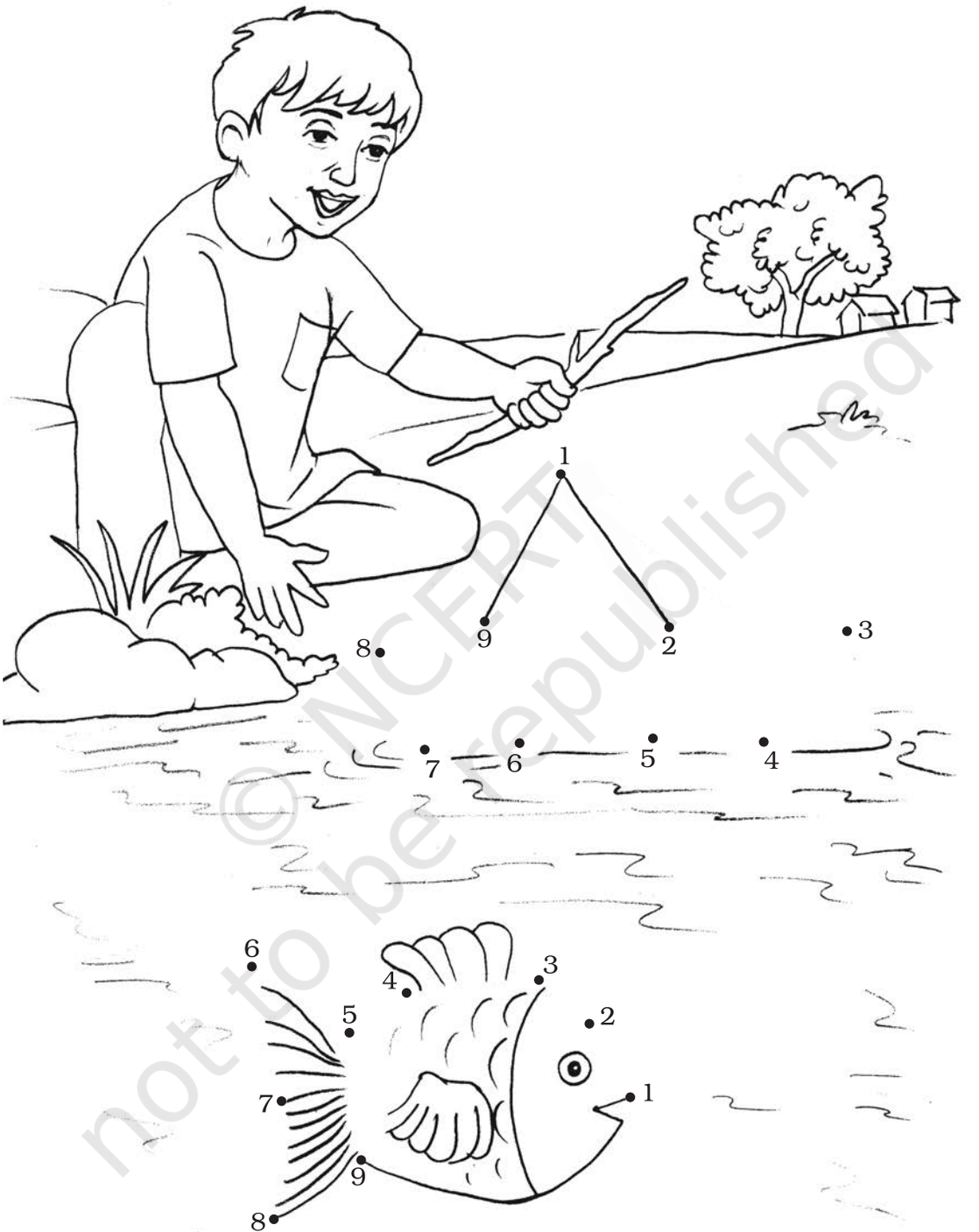

ترتیب سے ملایے۔

© NCERT not to be republished

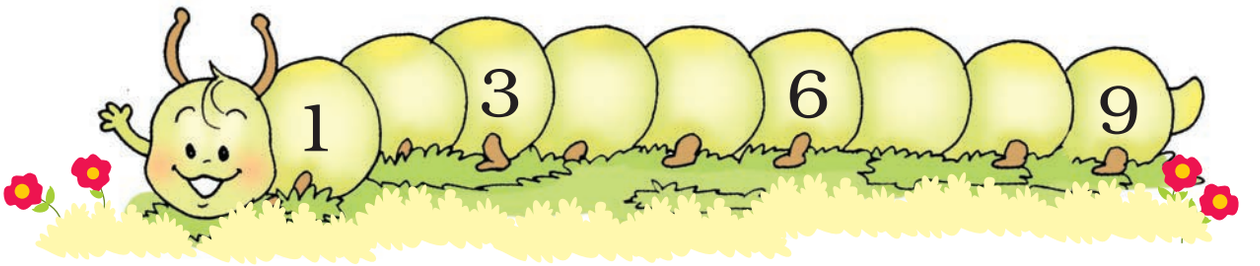

گم شدہ عدد لکھیے۔

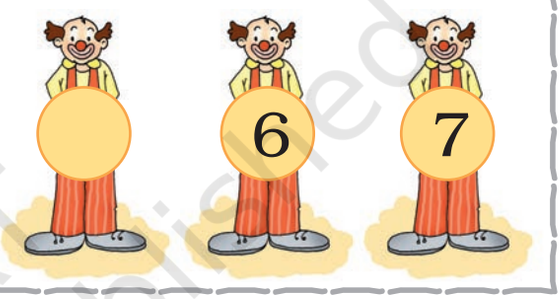

6 سے پہلے کیا آتا ہے؟

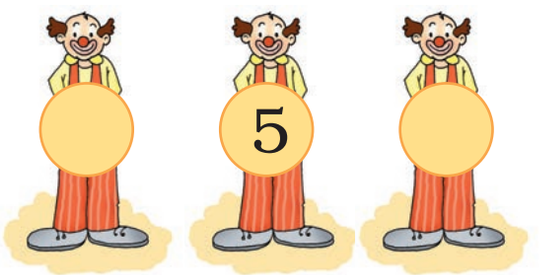

5 سے پہلے اور 5 کے بعد کیا آتا ہے؟

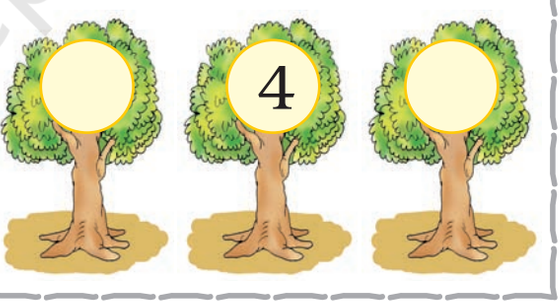

4 سے پہلے اور 4 کے بعد کیا آتا ہے؟

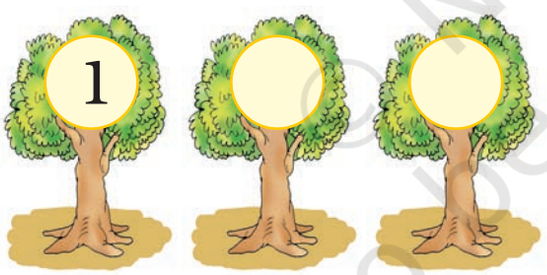

1 کے بعد کیا آتا ہے؟

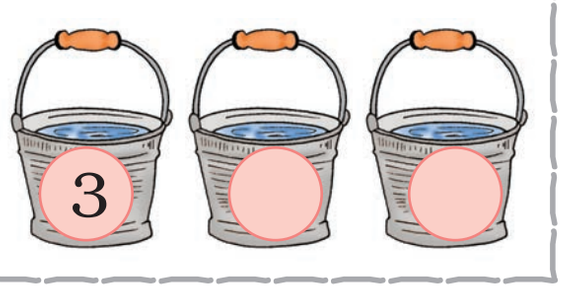

اگلے اعداد کیا ہوں گے؟

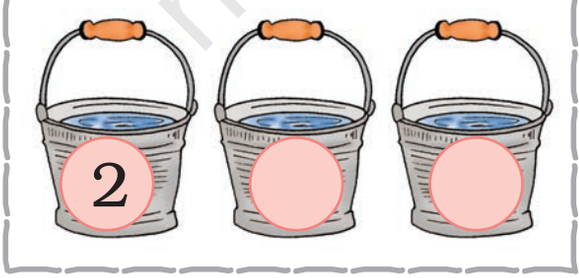

اگلے اعداد کیا ہوں گے؟

© NCERT not to be republished

صفر

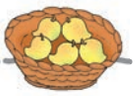

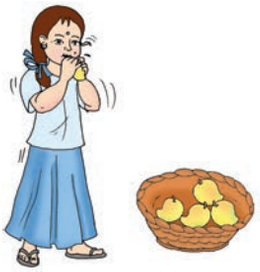

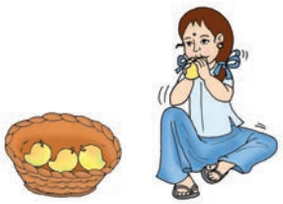

پانچ رسیلے آم
ٹوکری میں رکھے تھے
مالا نے کھایا ایک
بتاؤ کتنے باقی بچے؟

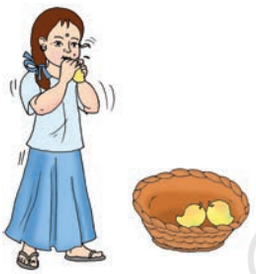

تین رسیلے آم
ٹوکری میں رکھے تھے
مالا نے کھایا ایک
بتاؤ کتنے باقی بچے؟

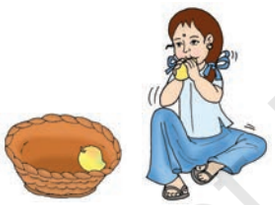

چار رسیلے آم
ٹوکری میں رکھے تھے
مالا نے کھایا ایک
بتاؤ کتنے باقی بچے؟

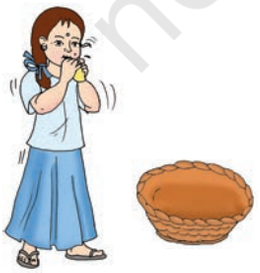

دو رسیلے آم
ٹوکری میں رکھے تھے
مالا نے کھایا ایک
بتاؤ کتنے باقی بچے؟

ایک رسیلا آم
ٹوکری میں رکھا تھا
مالا نے کھایا ایک
بتاؤ کتنے باقی بچے؟

0

صفر

© NCERT not to be republished

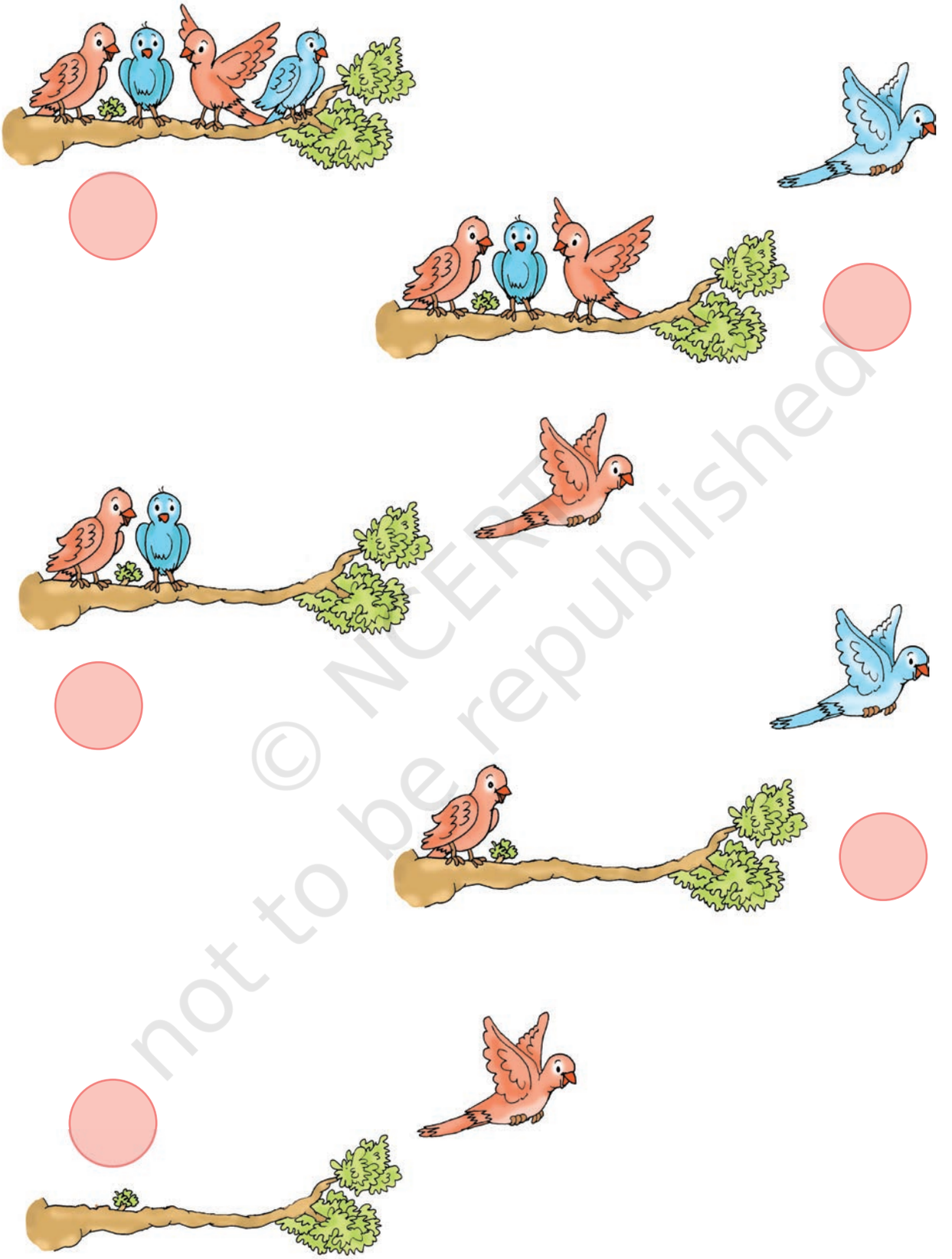

شاخ پر بیٹھی چڑیوں کو گنیے اور عدد لکھیے۔

© NCERT not to be republished

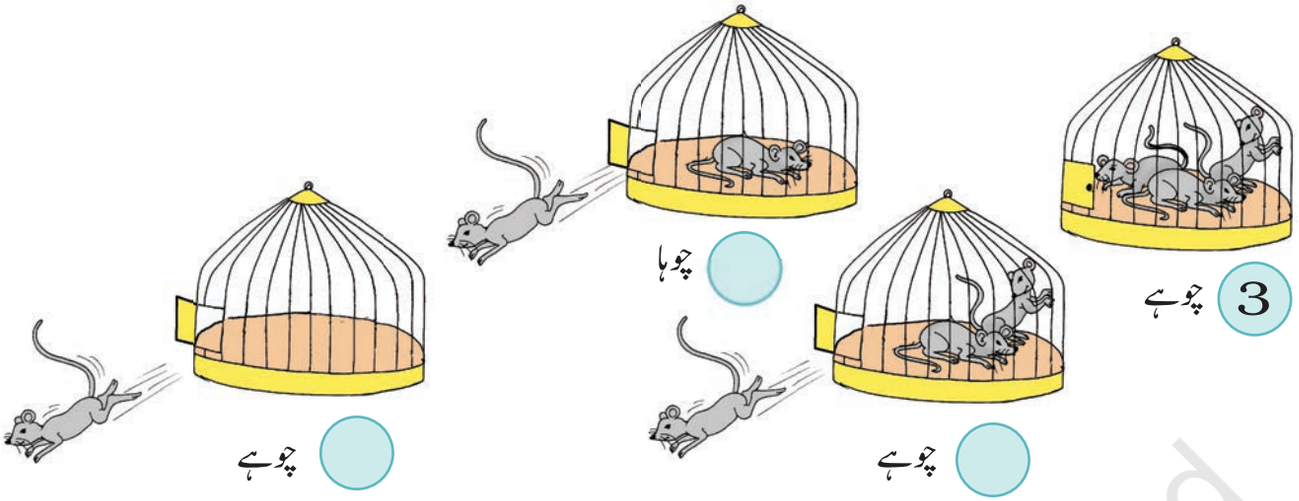

کس پنجرے میں کتنے چوہے ہیں؟

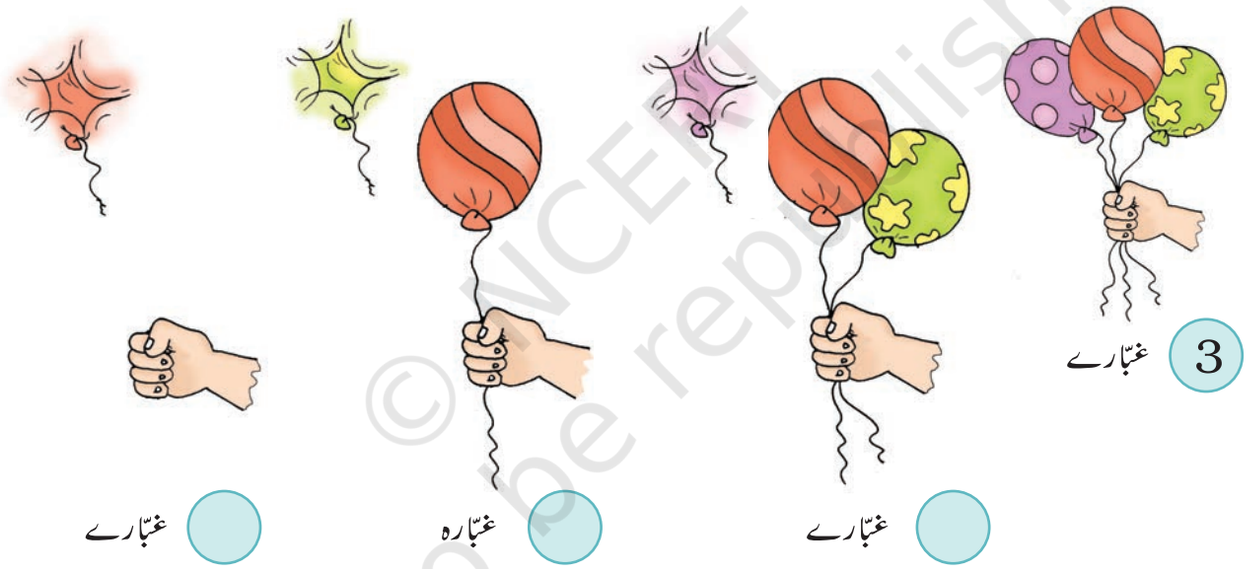

کس ہاتھ میں کتنے غبارے ہیں؟

© NCERT not to be republished